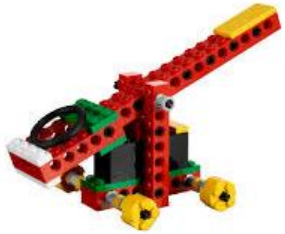

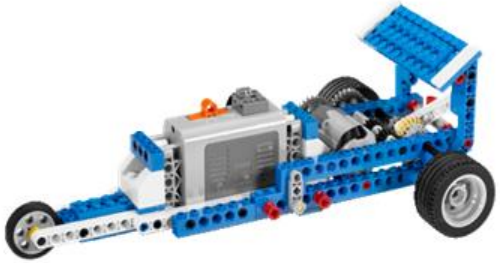

STEM education

ΟΡΓΑΝΙΣΜΟΣ ΕΚΠΑΙΔΕΥΤΙΚΗΣ ΡΟΜΠΟΤΙΚΗΣ, ΕΠΙΣΤΗΜΗΣ, ΤΕΧΝΟΛΟΓΙΑΣ & ΜΑΘΗΜΑΤΙΚΩΝ

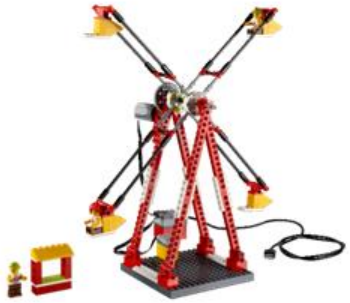

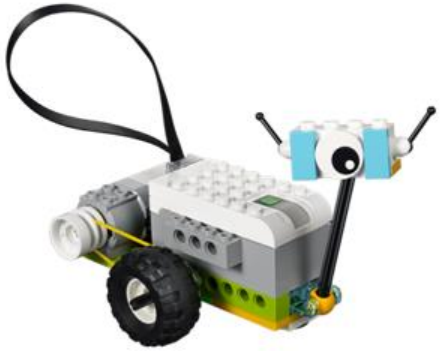

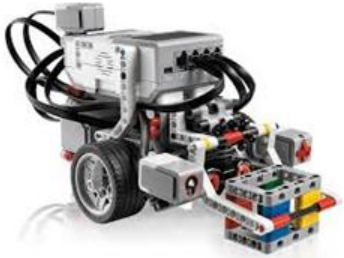

Μοχλός-Ισορροπία υλικού σώματος

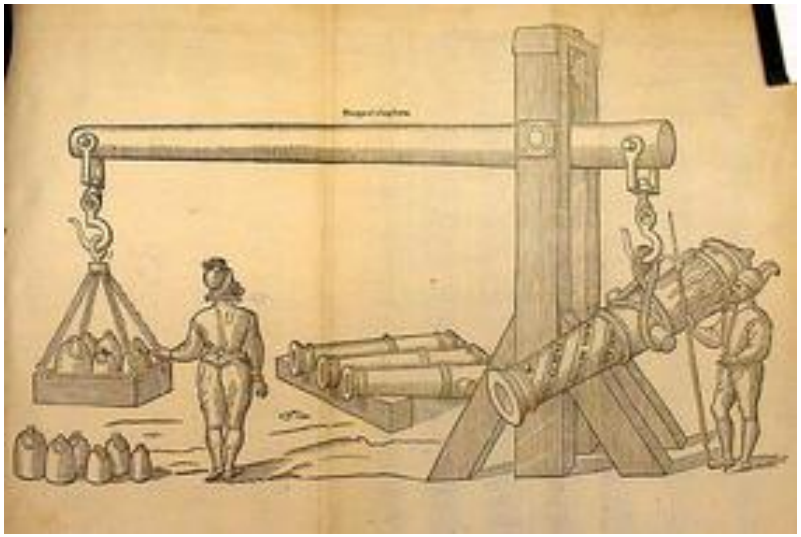

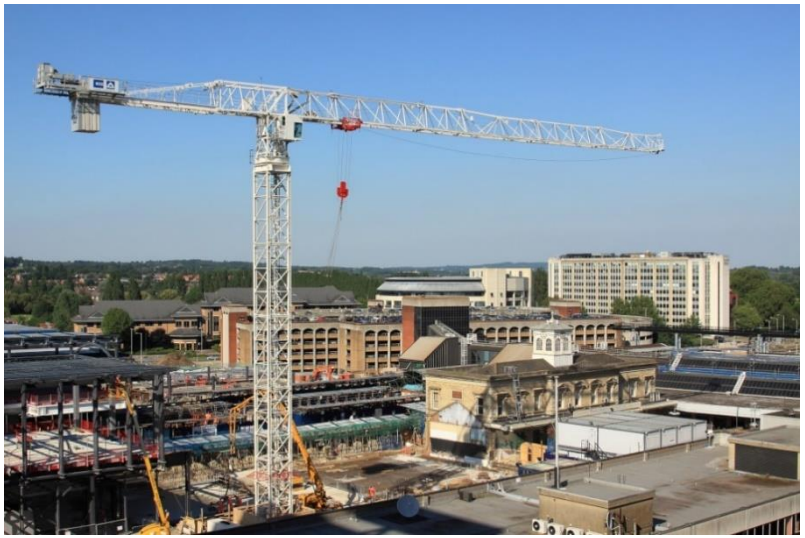

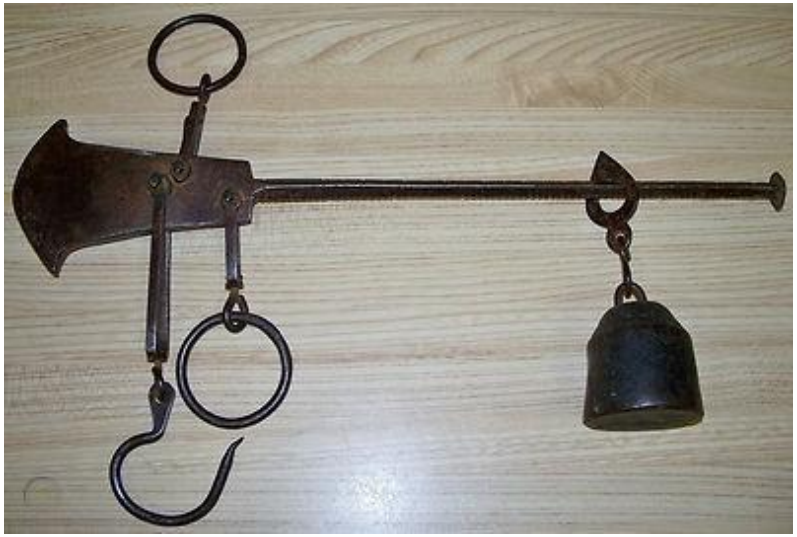

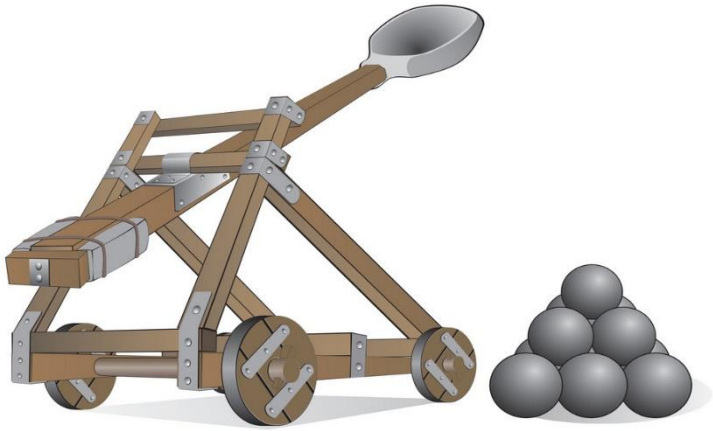

Βρείτε τα κοινά χαρακτηριστικά στις ακόλουθες εικόνες.

Κοινά χαρακτηριστικά

- Ακλόνητη ράβδος
- Σημείο περιστροφής της ράβδου
- Δύναμη εισόδου (Δράση)
- Δύναμη που αντιστέκεται (φορτίο)

Μοχλός-Ισορροπία υλικού σώματος

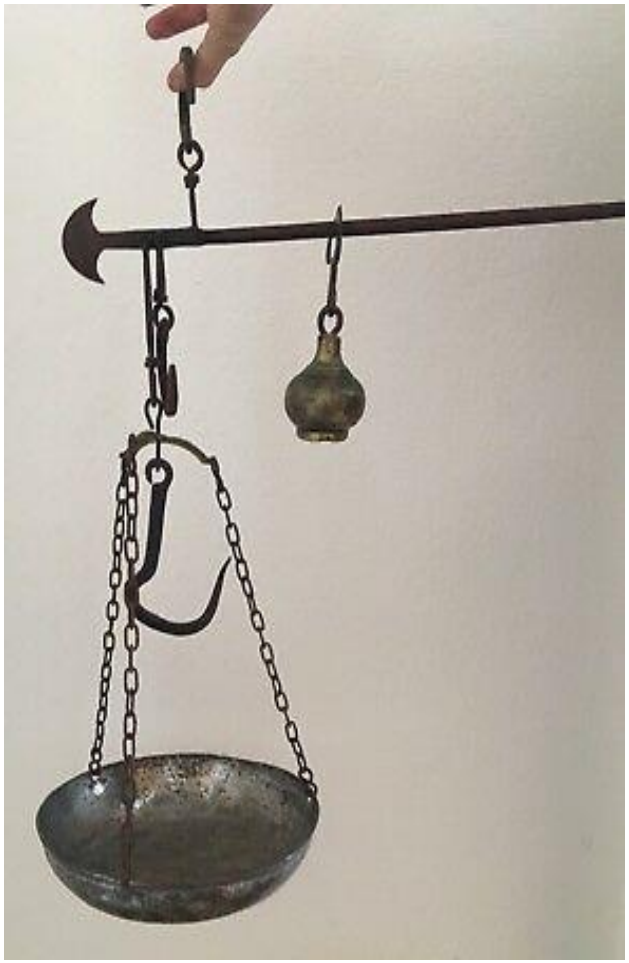

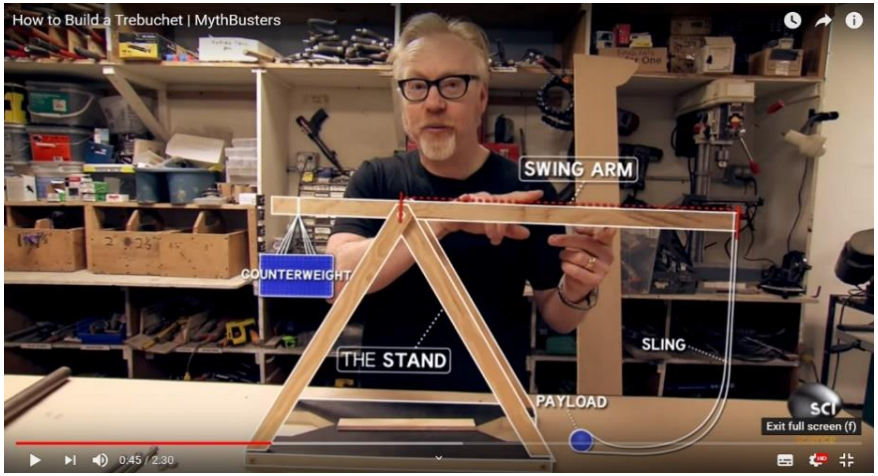

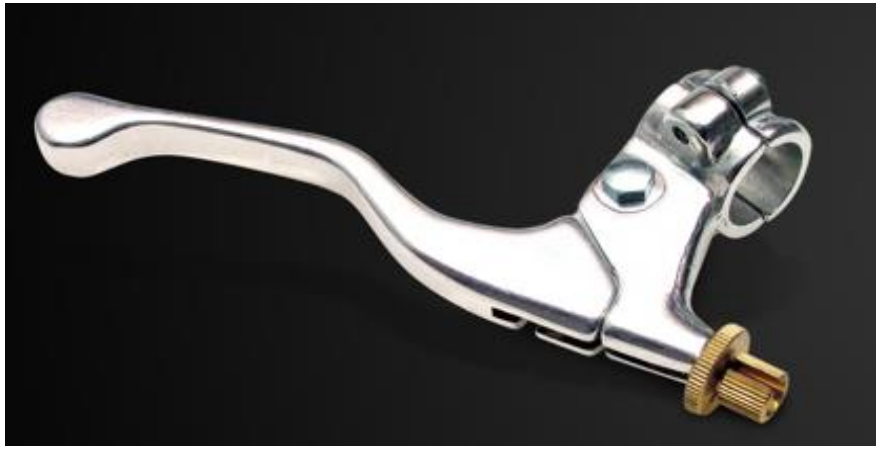

Βρείτε τα κοινά χαρακτηριστικά στις ακόλουθες εικόνες.

Μοχλός-Ισορροπία υλικού σώματος

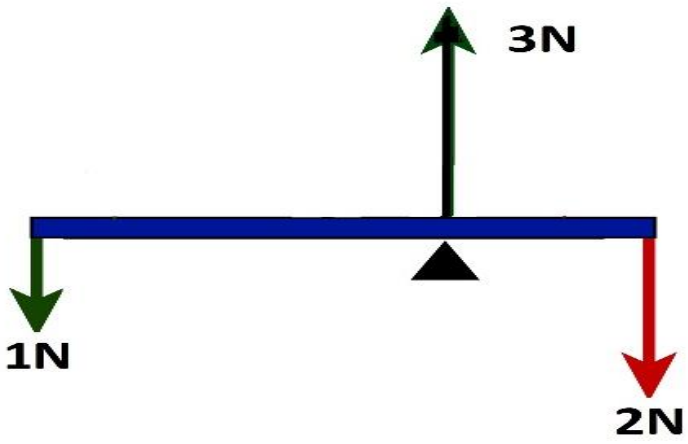

Τι είναι Μοχλός ?

Ο μοχλός είναι ένα απλό είδος μηχανισμού

Ο μοχλός είναι μία άκαμπτη σκληρή ράβδος η οποία μπορεί να περιστρέφεται γύρω από ένα σταθερό σημείο

Το σταθερό σημείο ονομάζεται υπομόχλιο

Στο μοχλό εφαρμόζονται τρείς δυνάμεις.

Η μία δύναμη συνήθως έχει ως σκοπό να μετακινήσει ένα φορτίο

Η δεύτερη δύναμη είναι η δύναμη που ασκεί το φορτίο στη ράβδο

Η τρίτη είναι η δύναμη που ασκεί το υπομόχλιο στη ράβδο

Κατασκευή

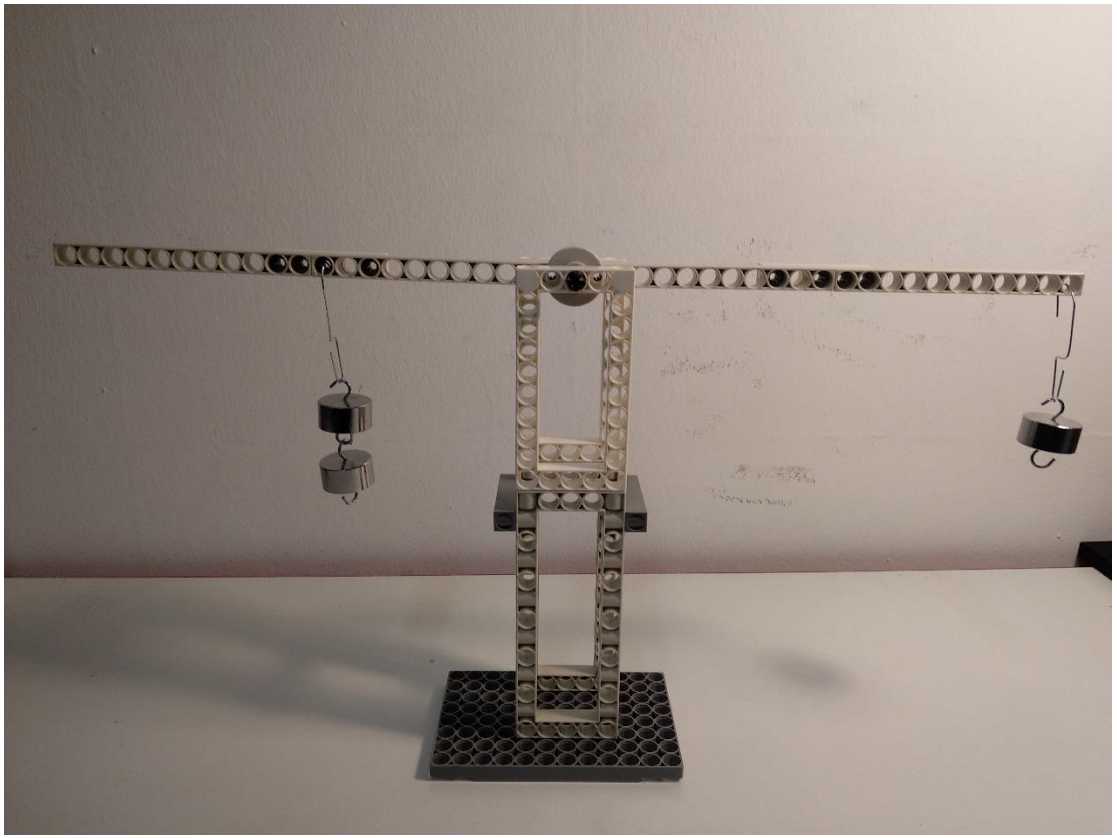

Κατασκευή Ζυγού. Απαιτούμενα υλικά.

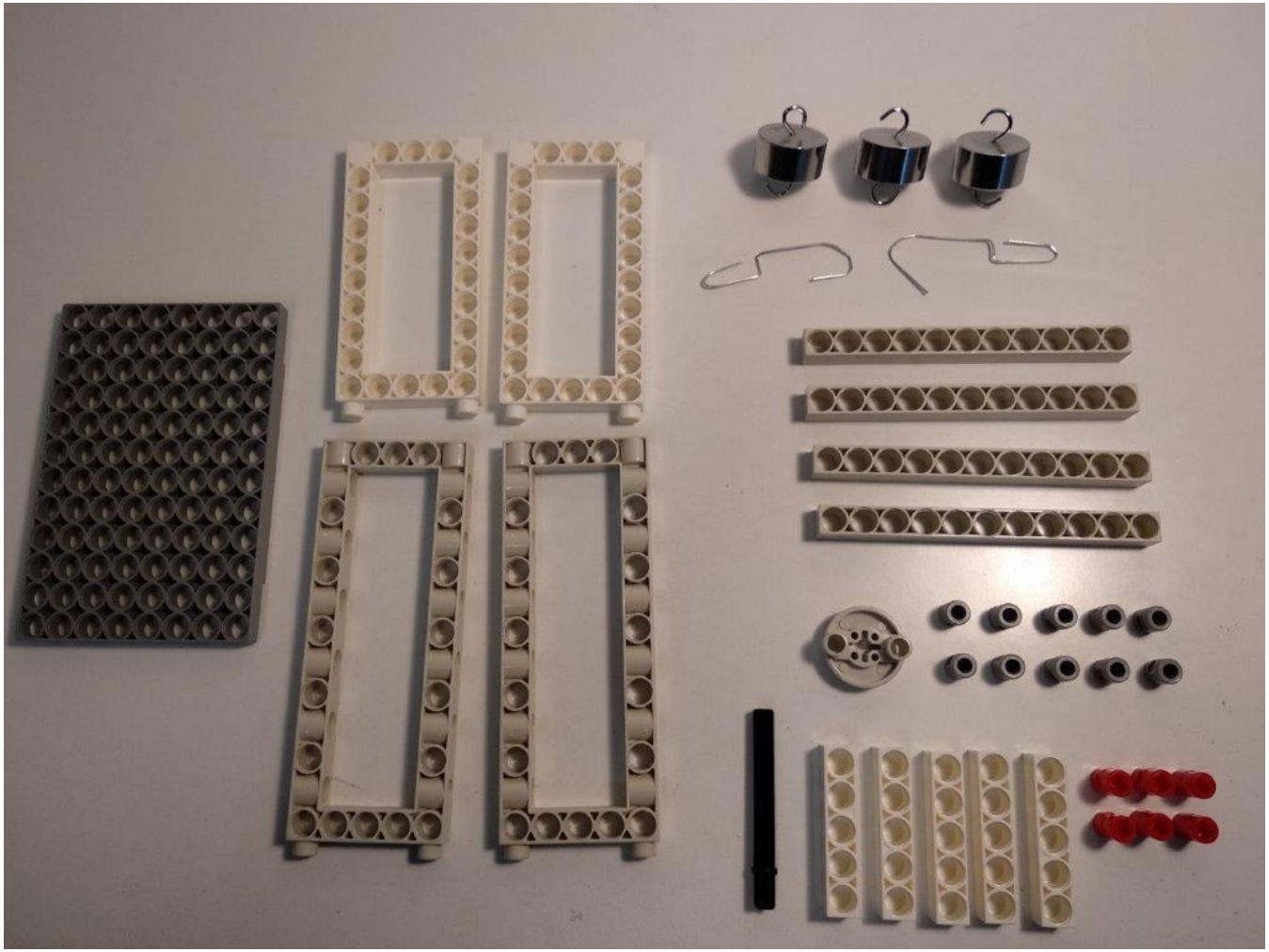

Κατασκευή Ζυγού

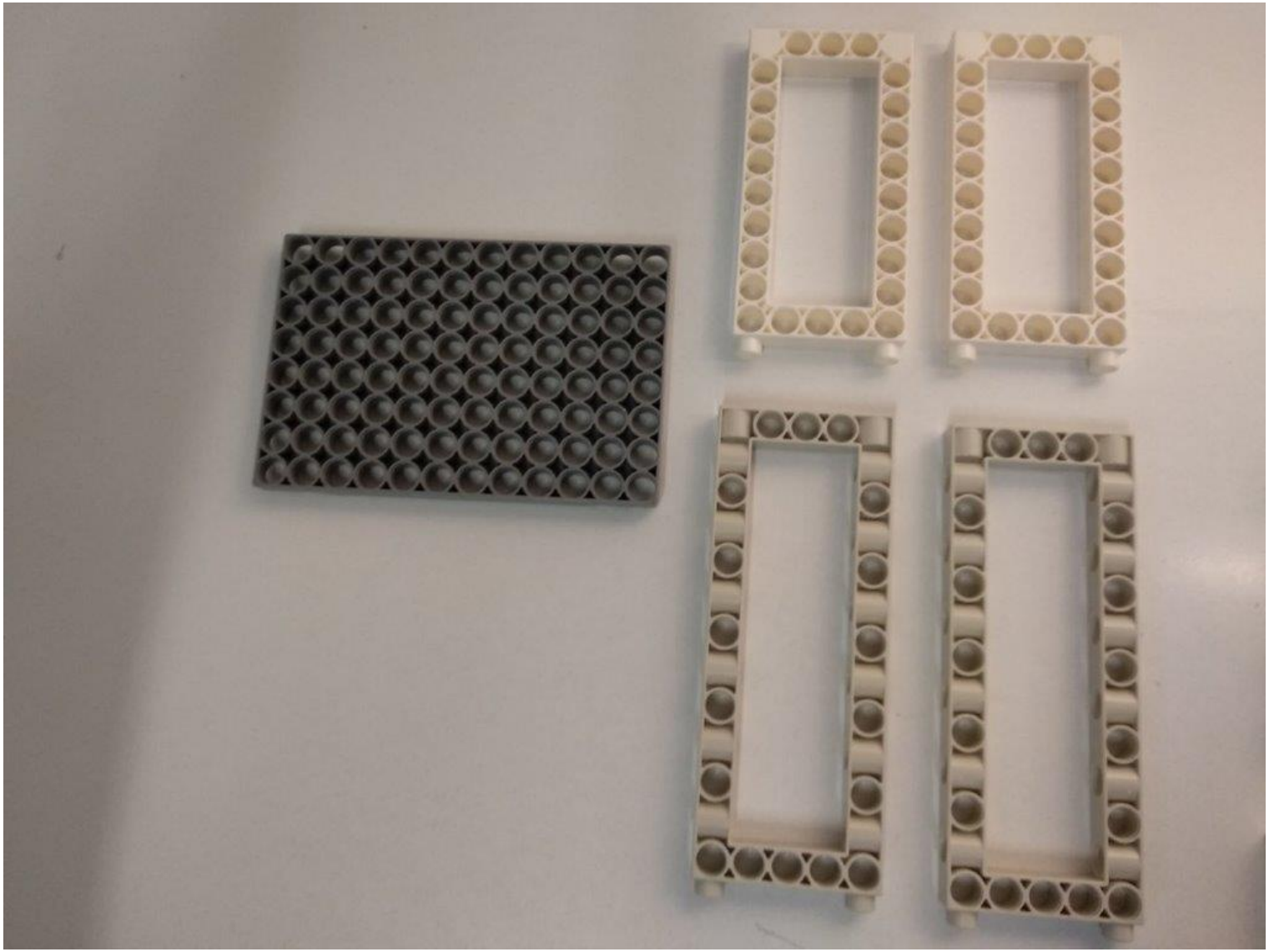

Κατασκευή Ζυγού

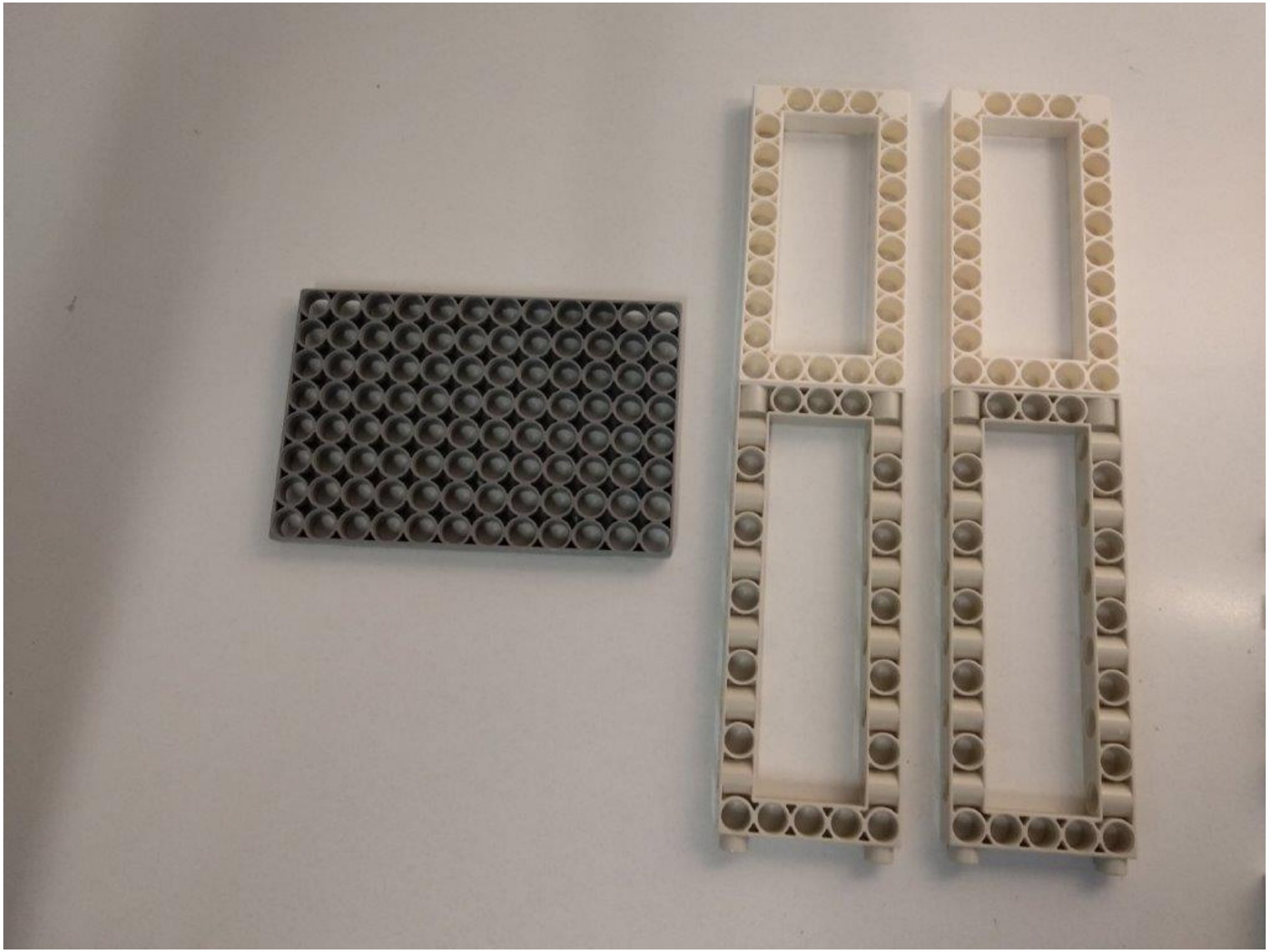

Κατασκευή Ζυγού

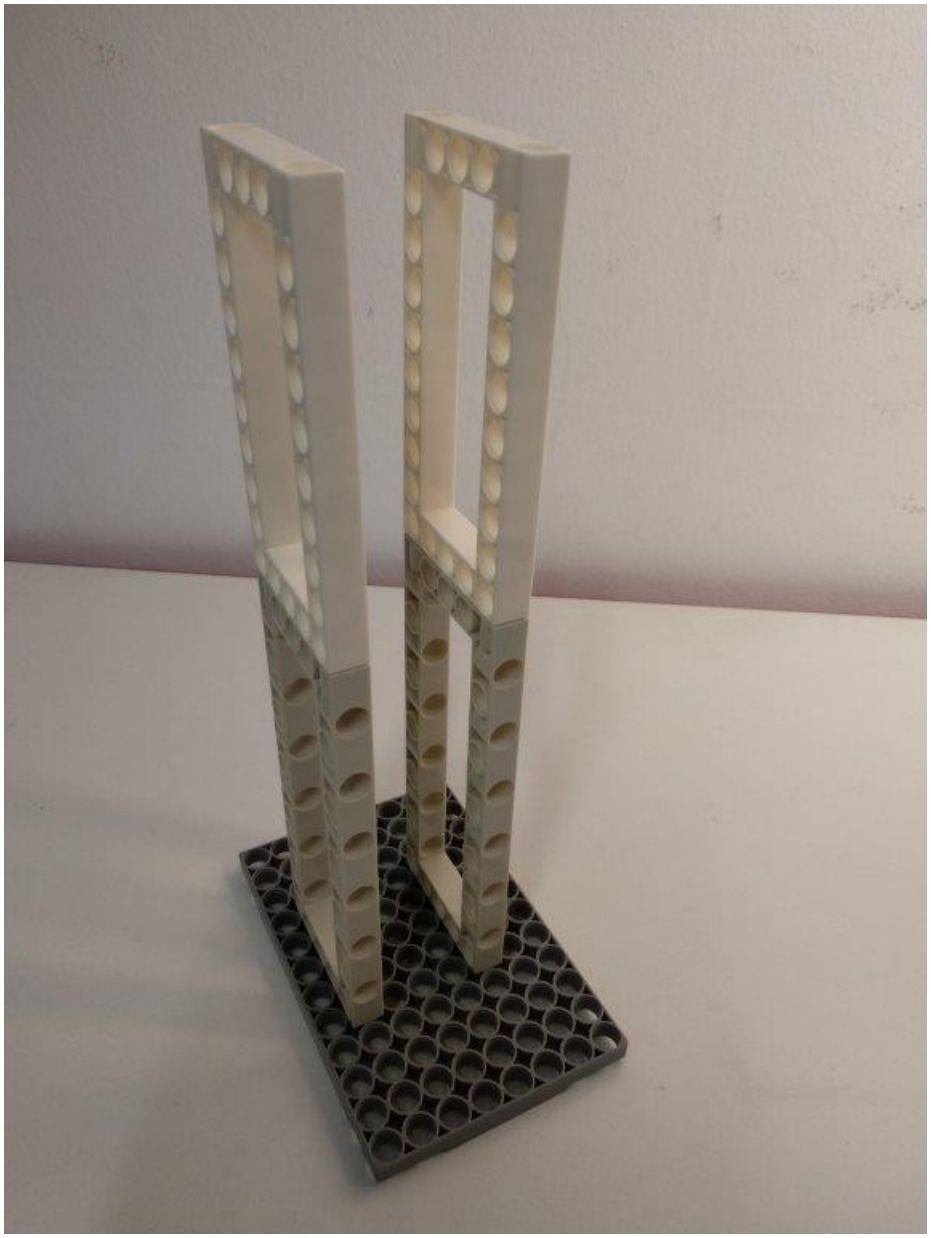

Κατασκευή Ζυγού

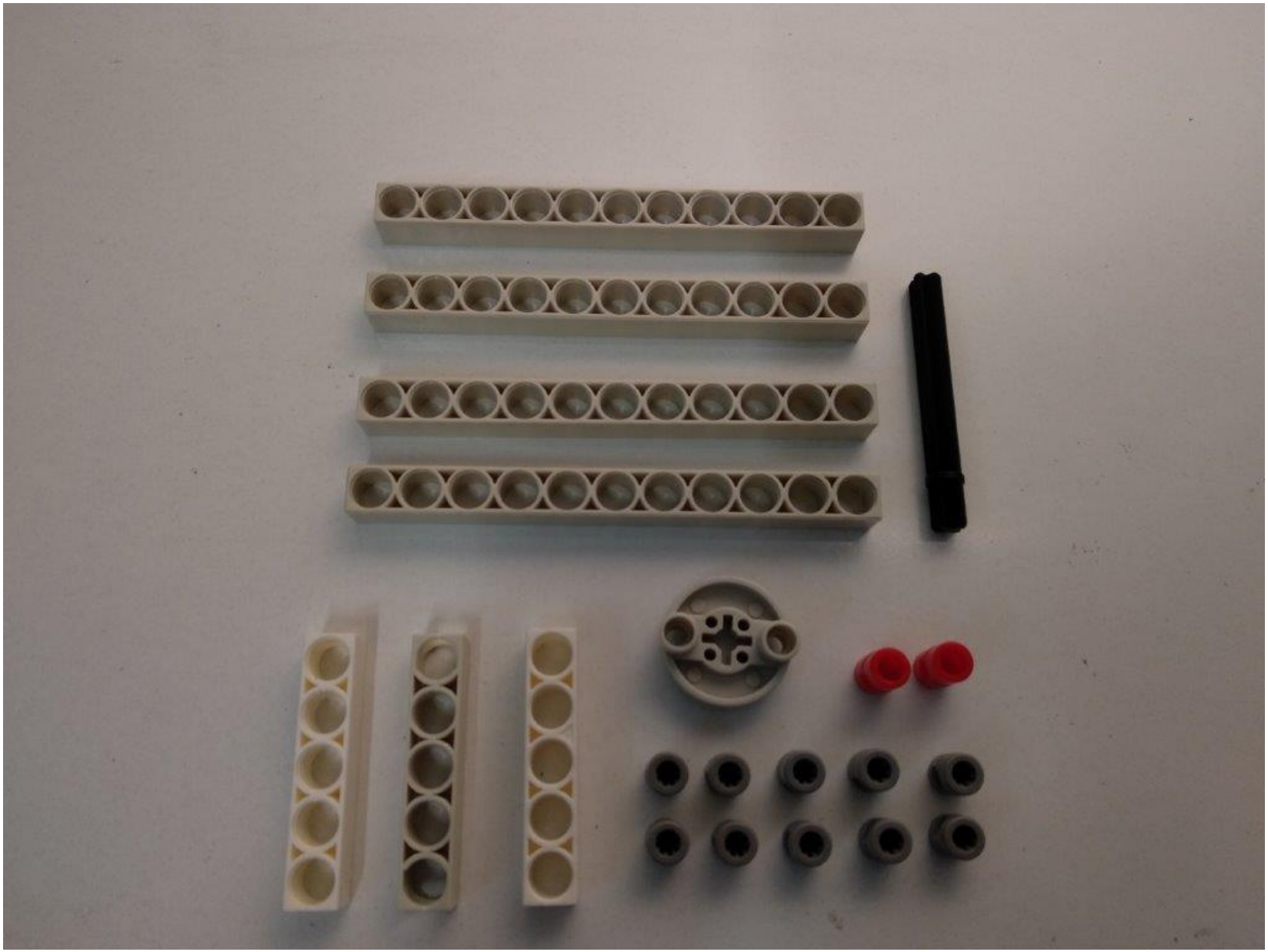

Κατασκευή Ζυγού

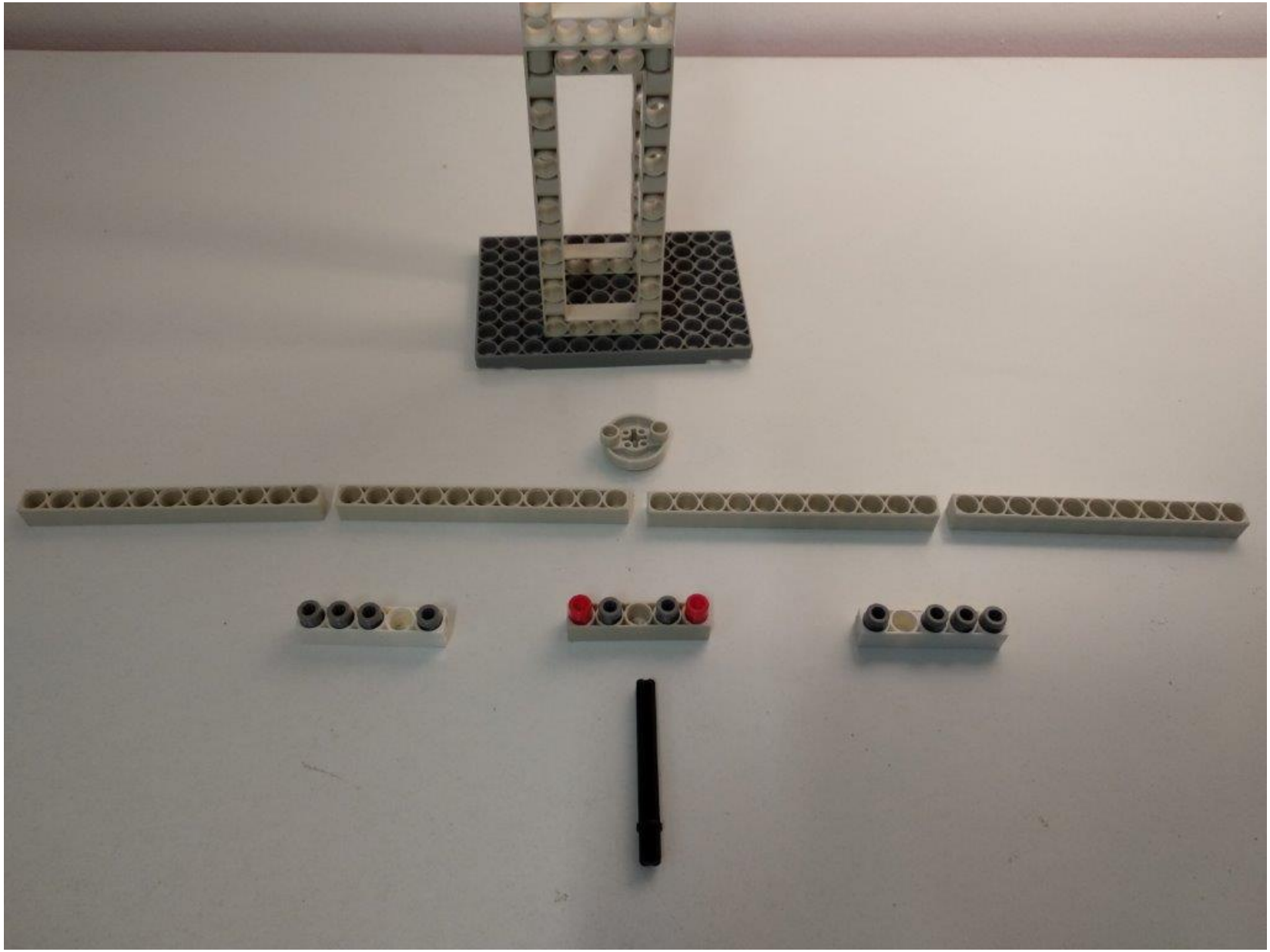

Κατασκευή Ζυγού

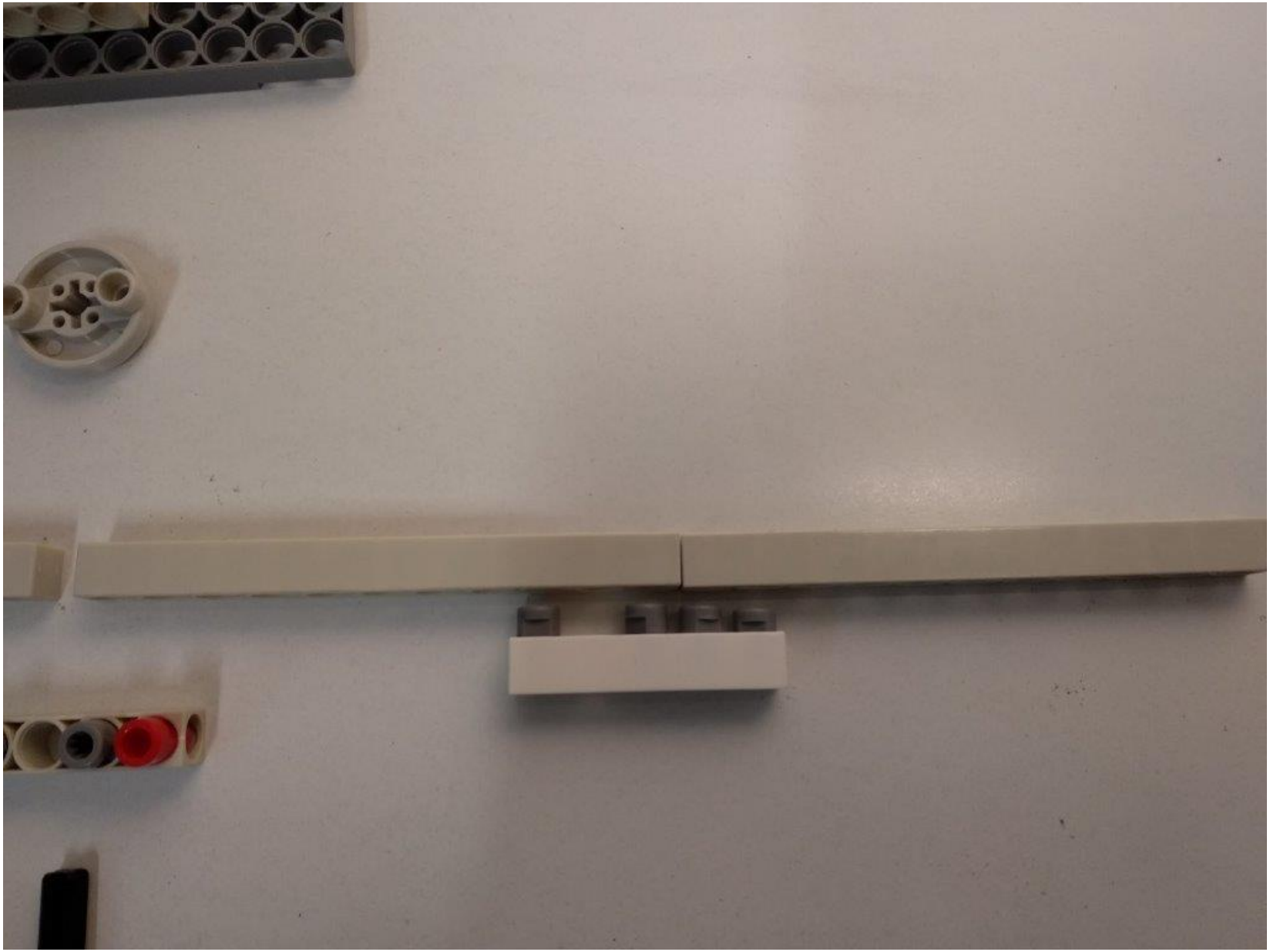

Κατασκευή Ζυγού

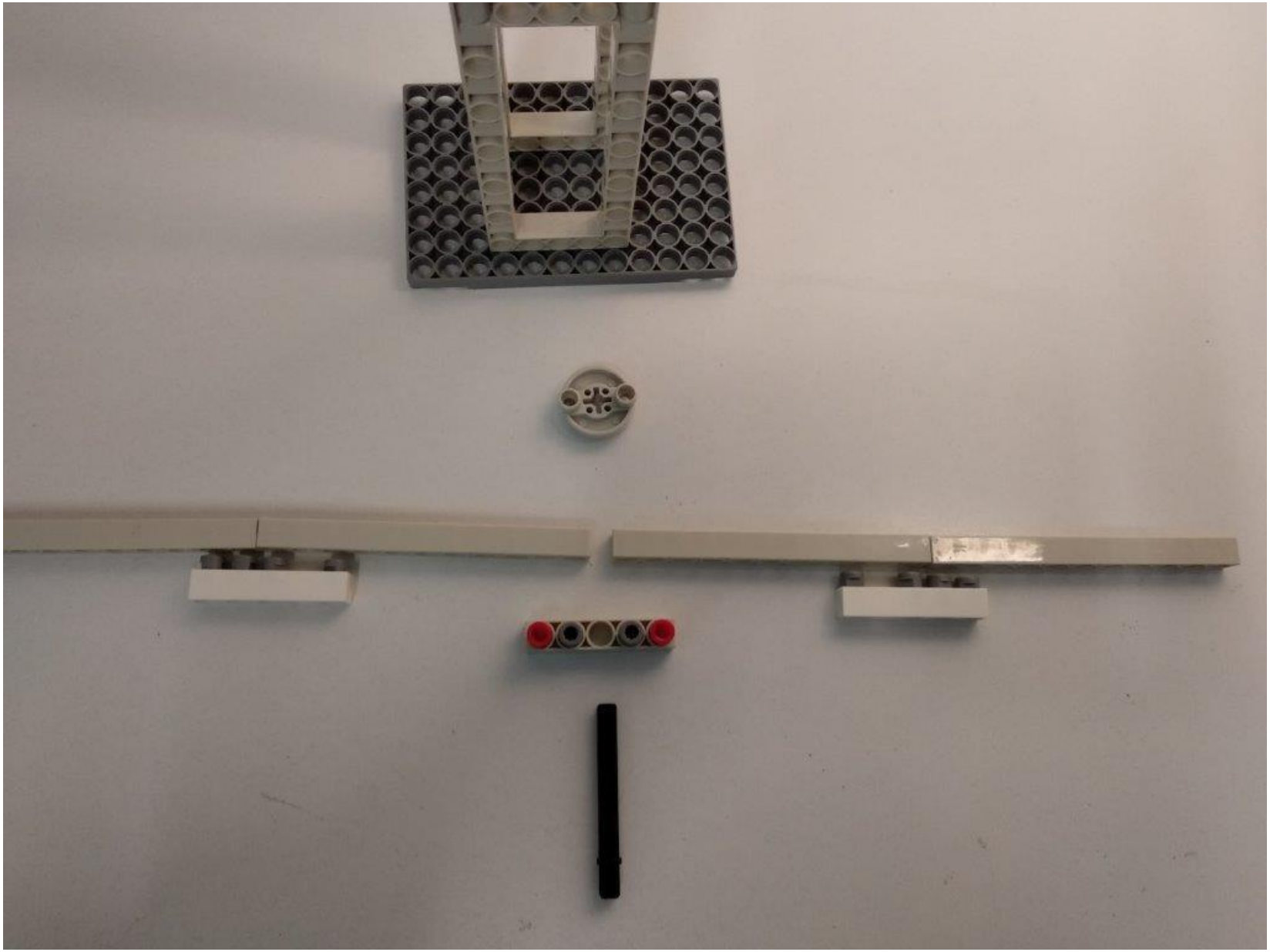

Κατασκευή Ζυγού

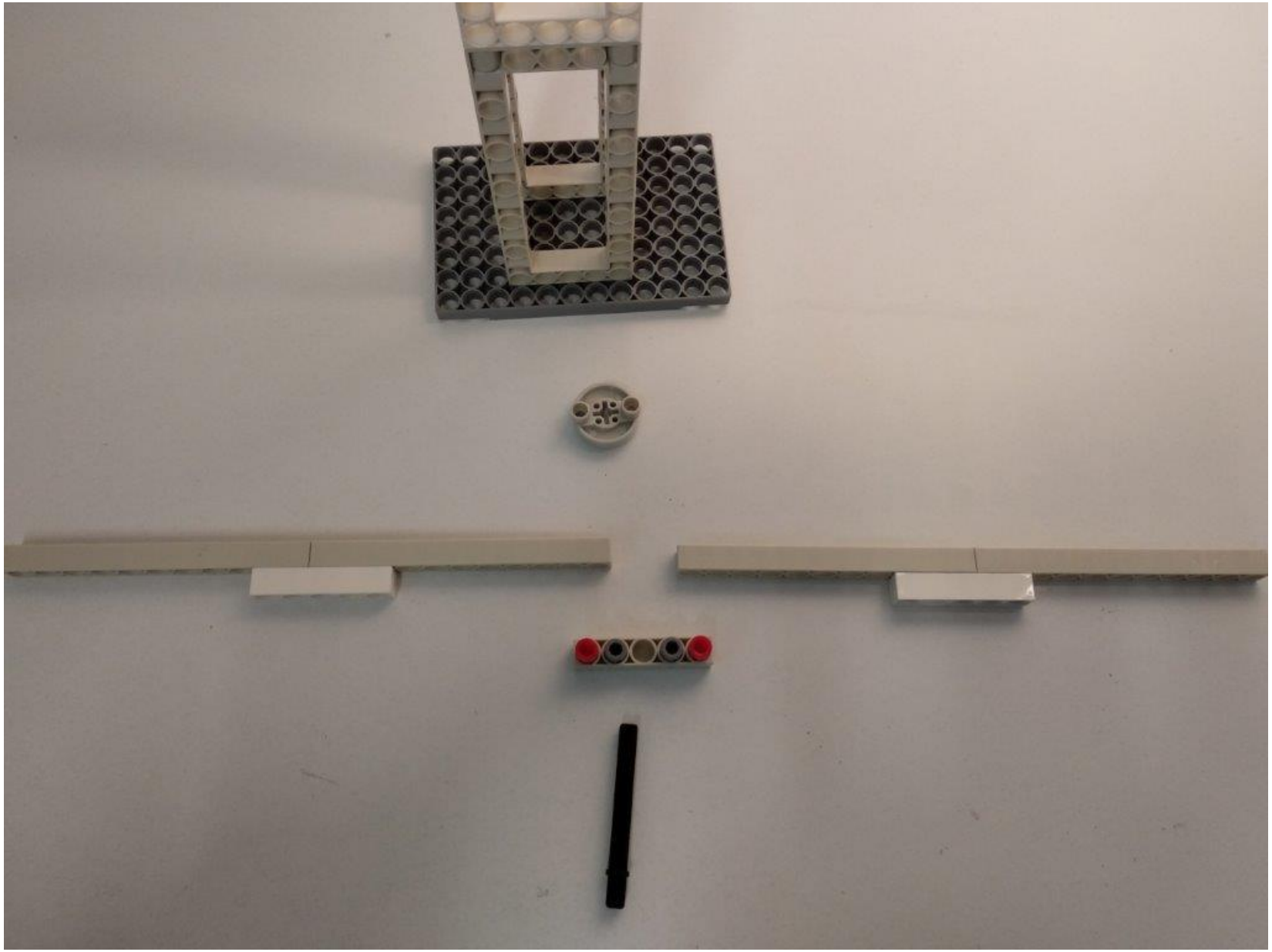

Κατασκευή Ζυγού

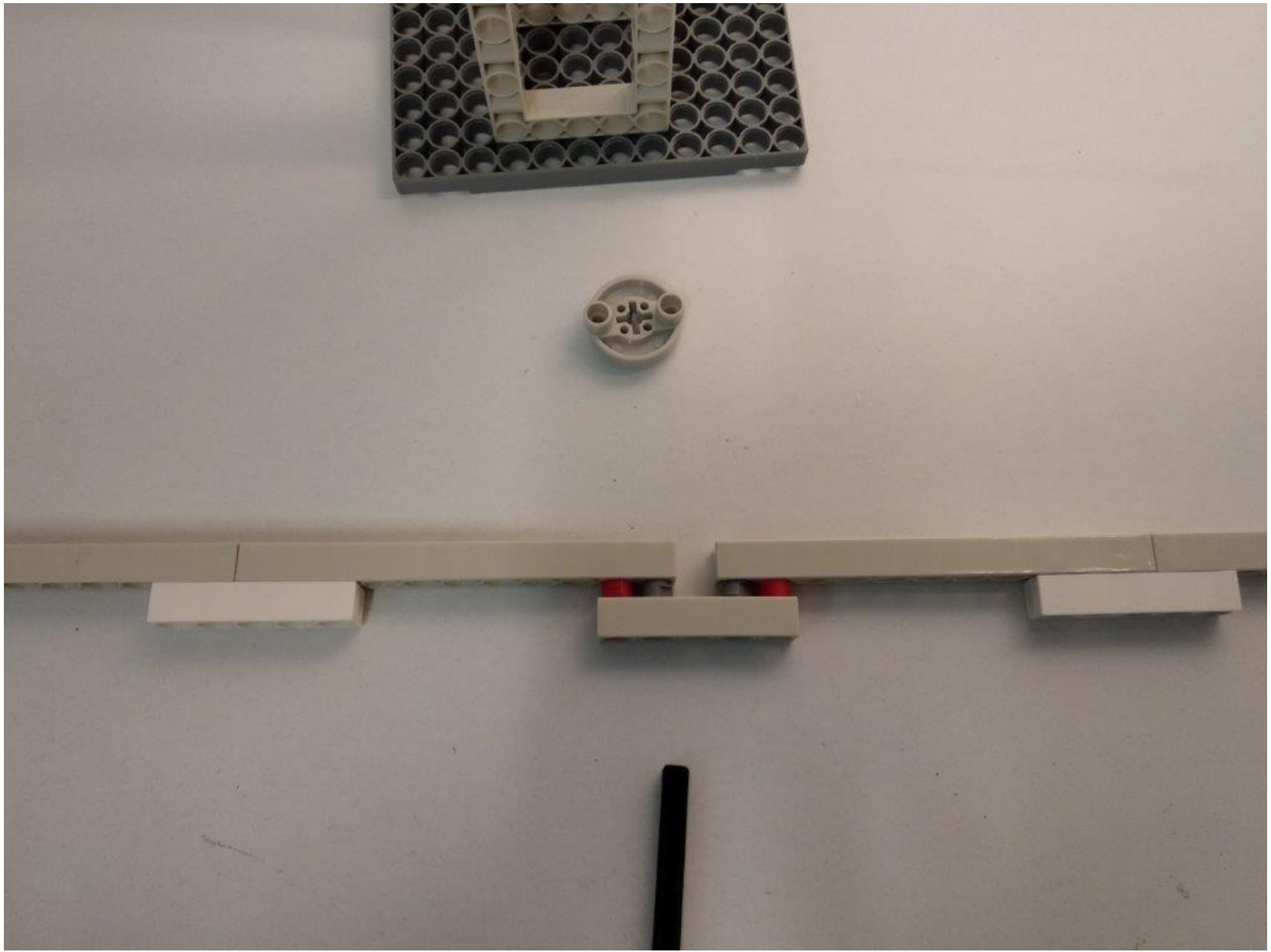

Κατασκευή Ζυγού

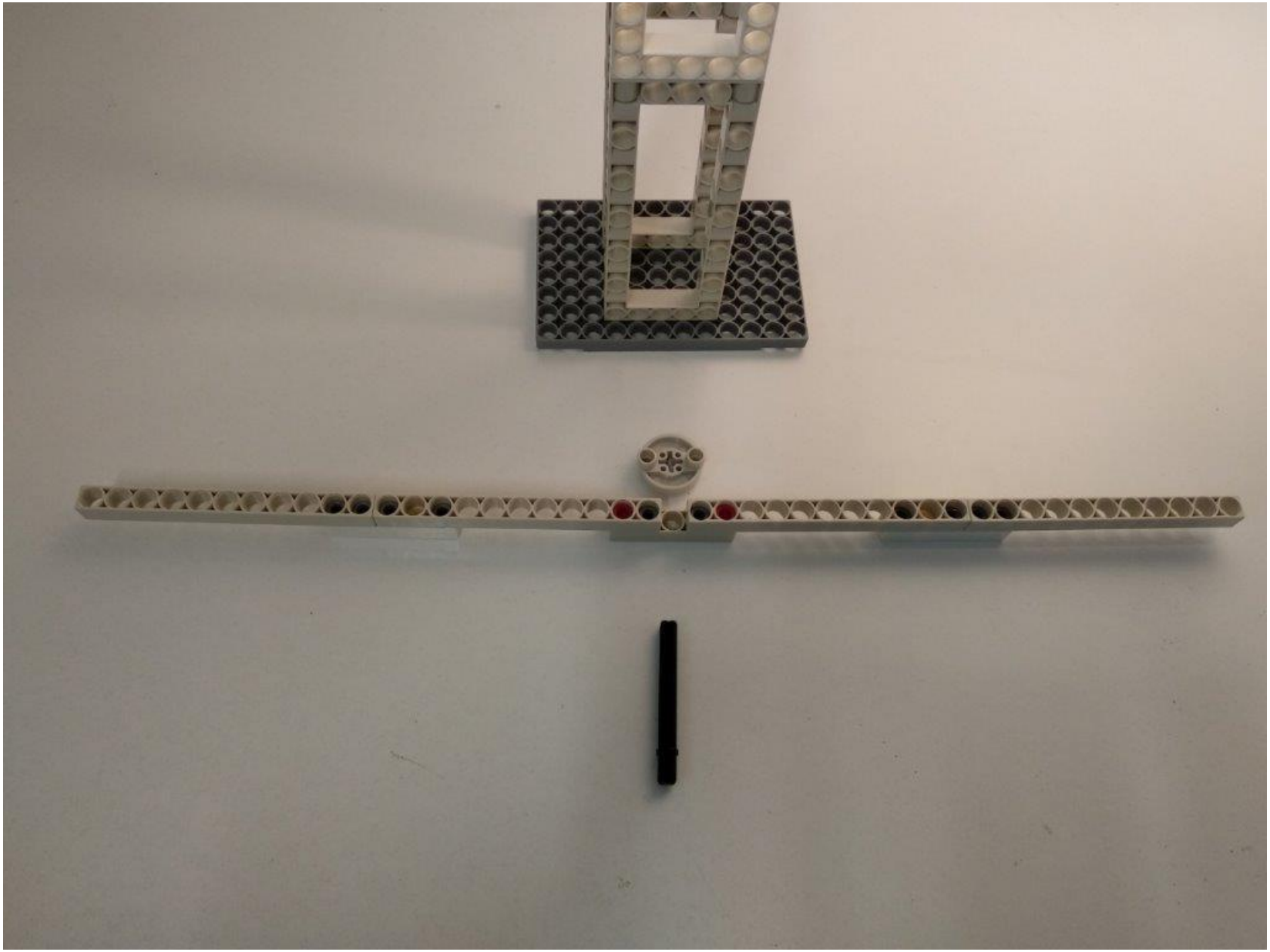

Κατασκευή Ζυγού

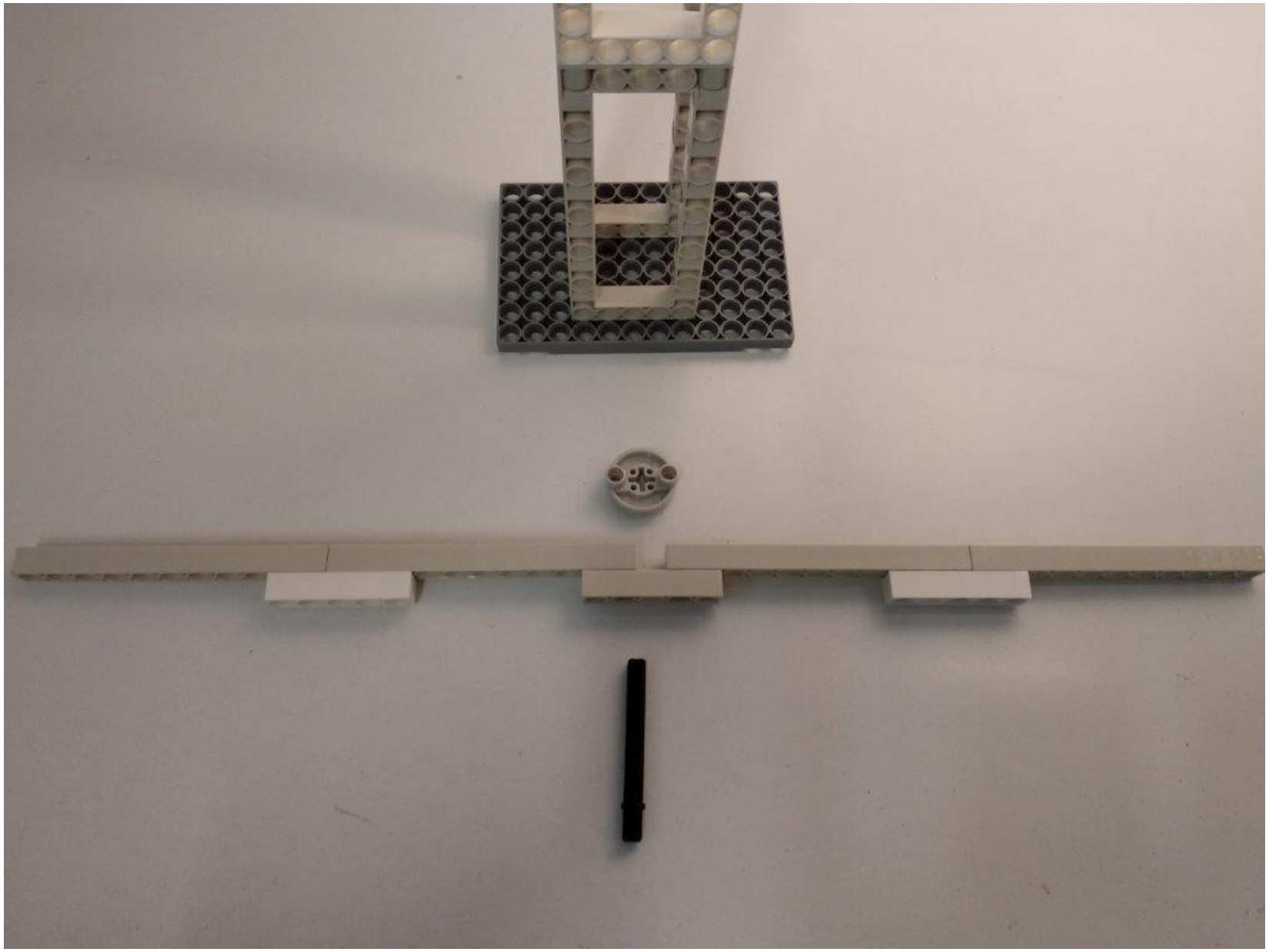

Κατασκευή Ζυγού

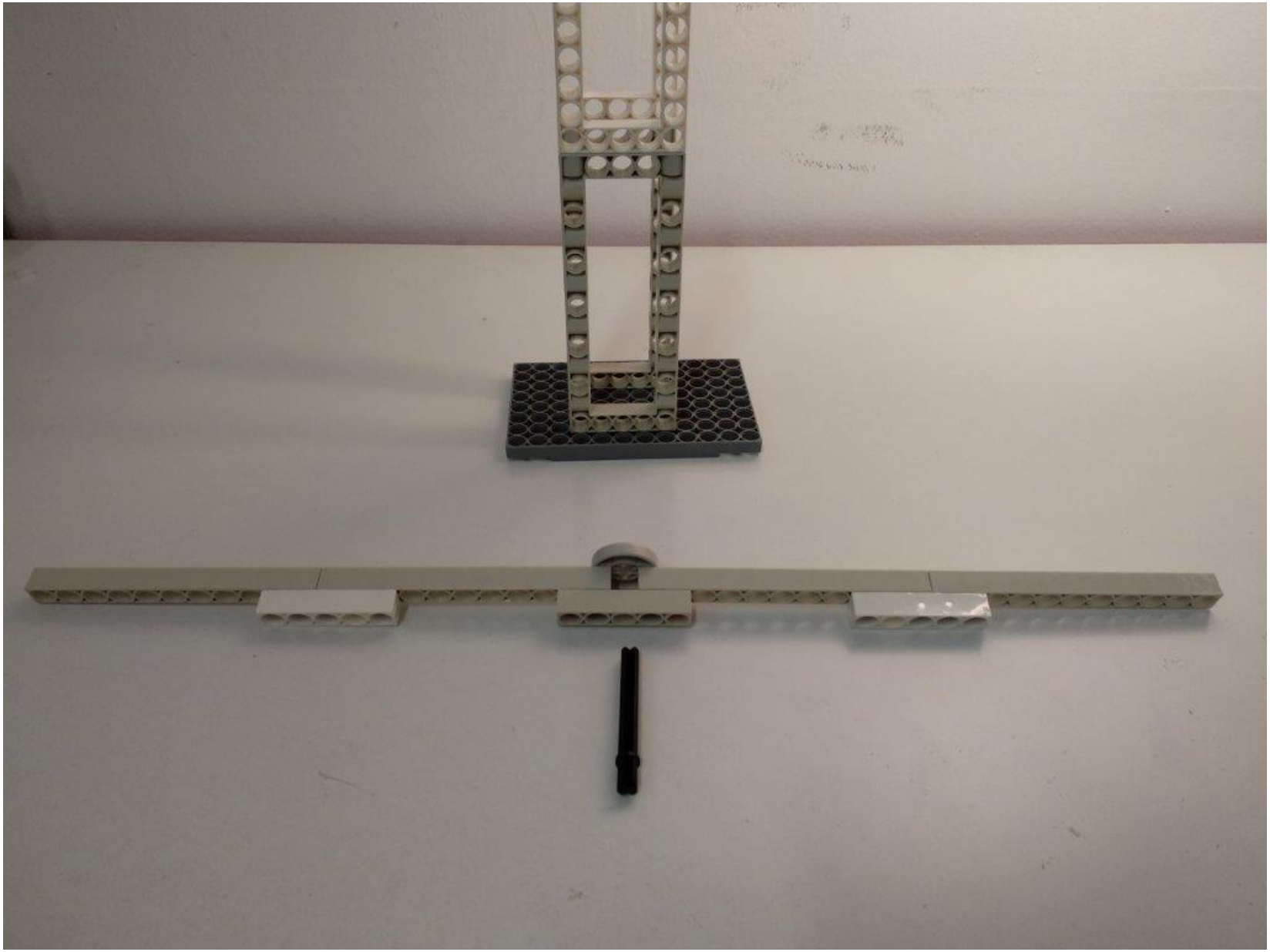

Κατασκευή Ζυγού

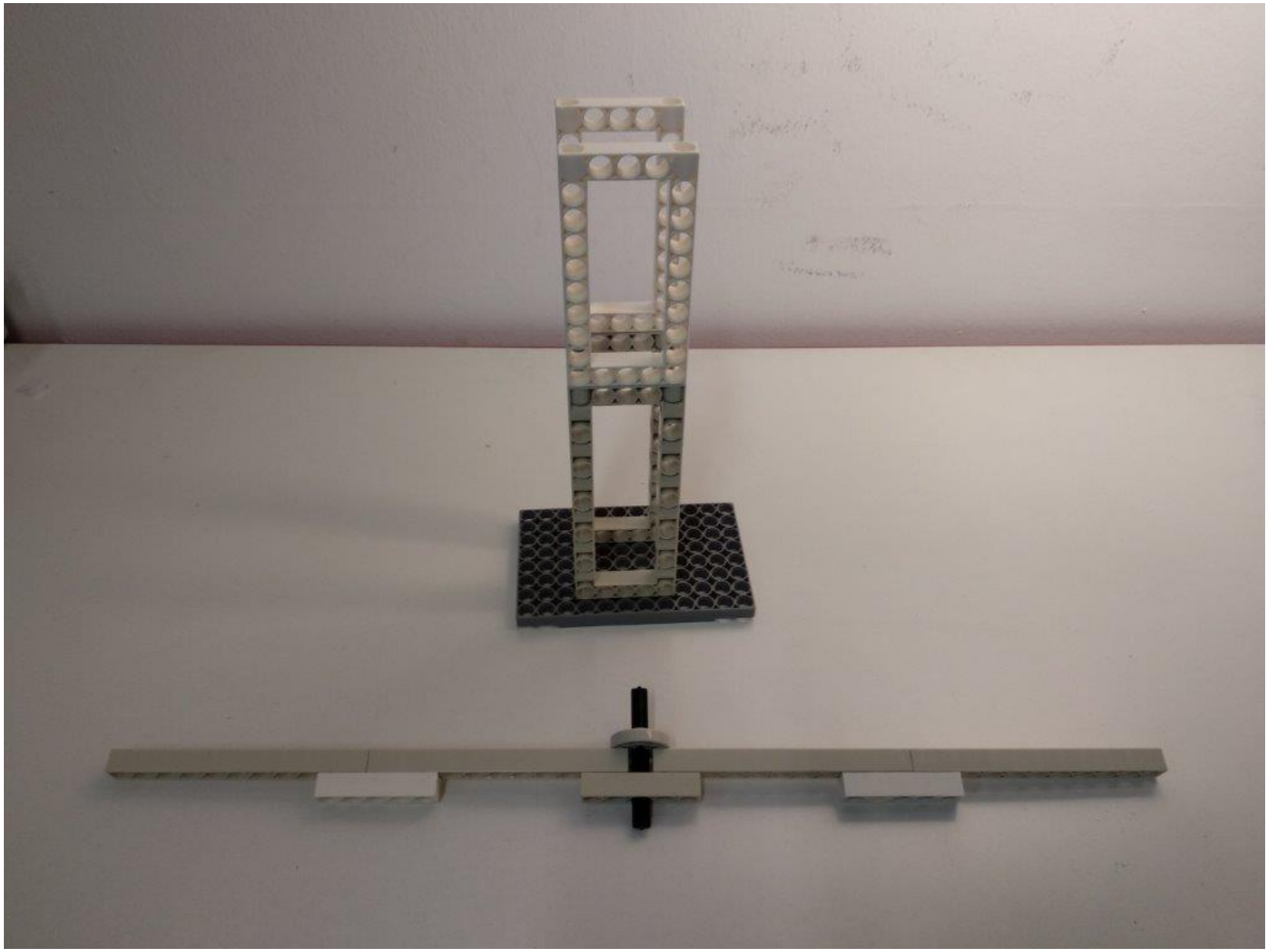

Κατασκευή Ζυγού

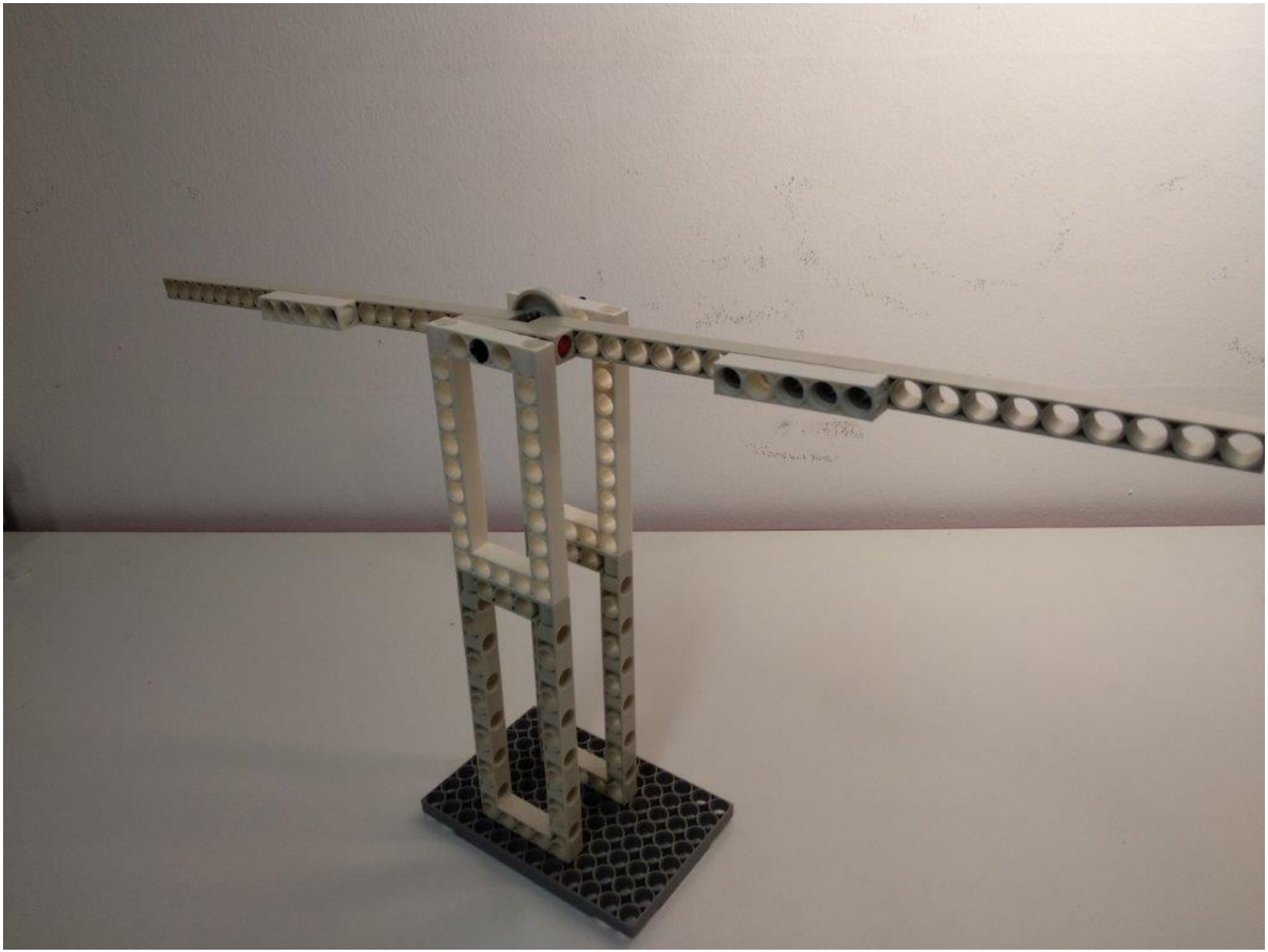

Κατασκευή Ζυγού

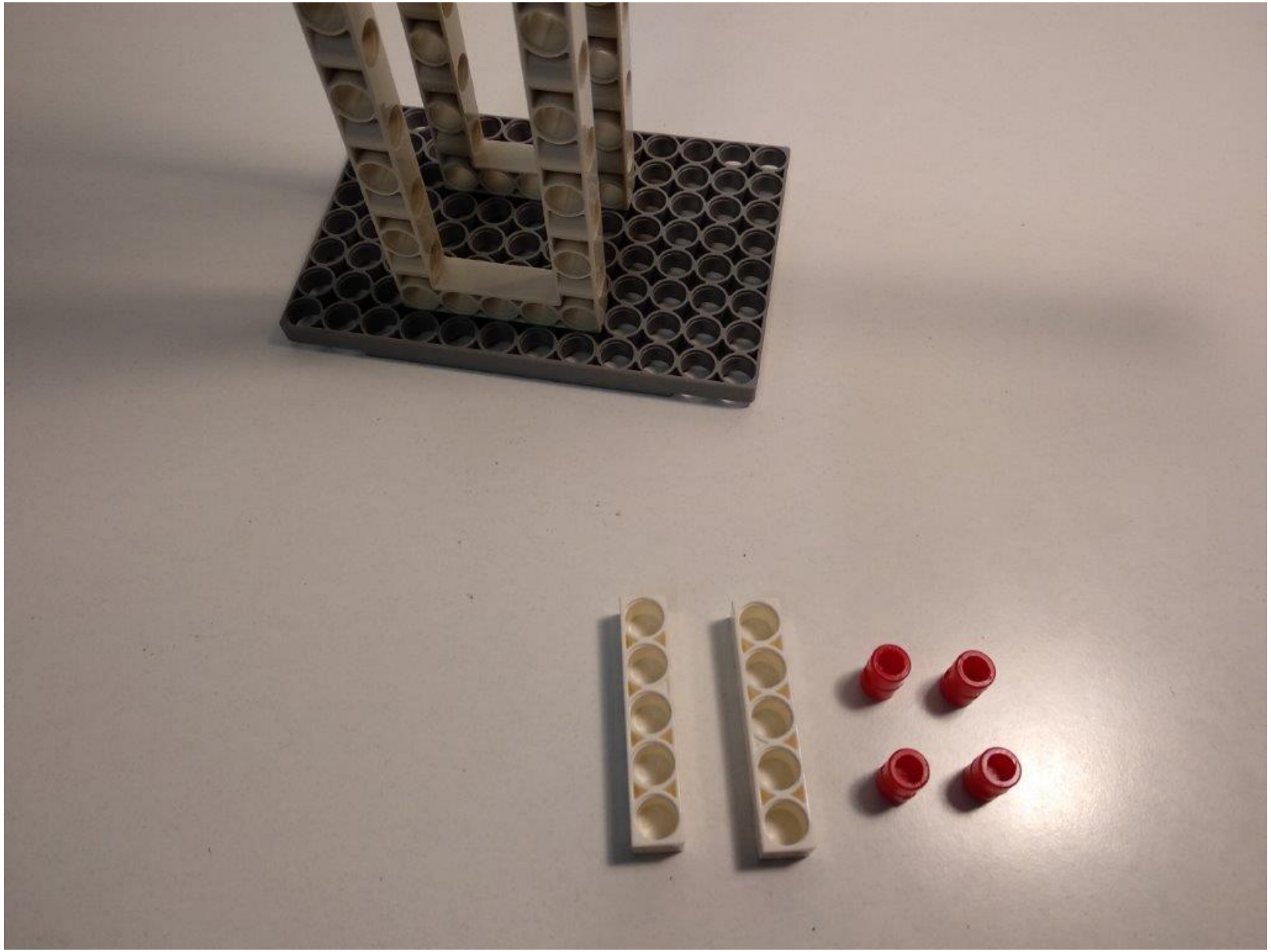

Κατασκευή Ζυγού

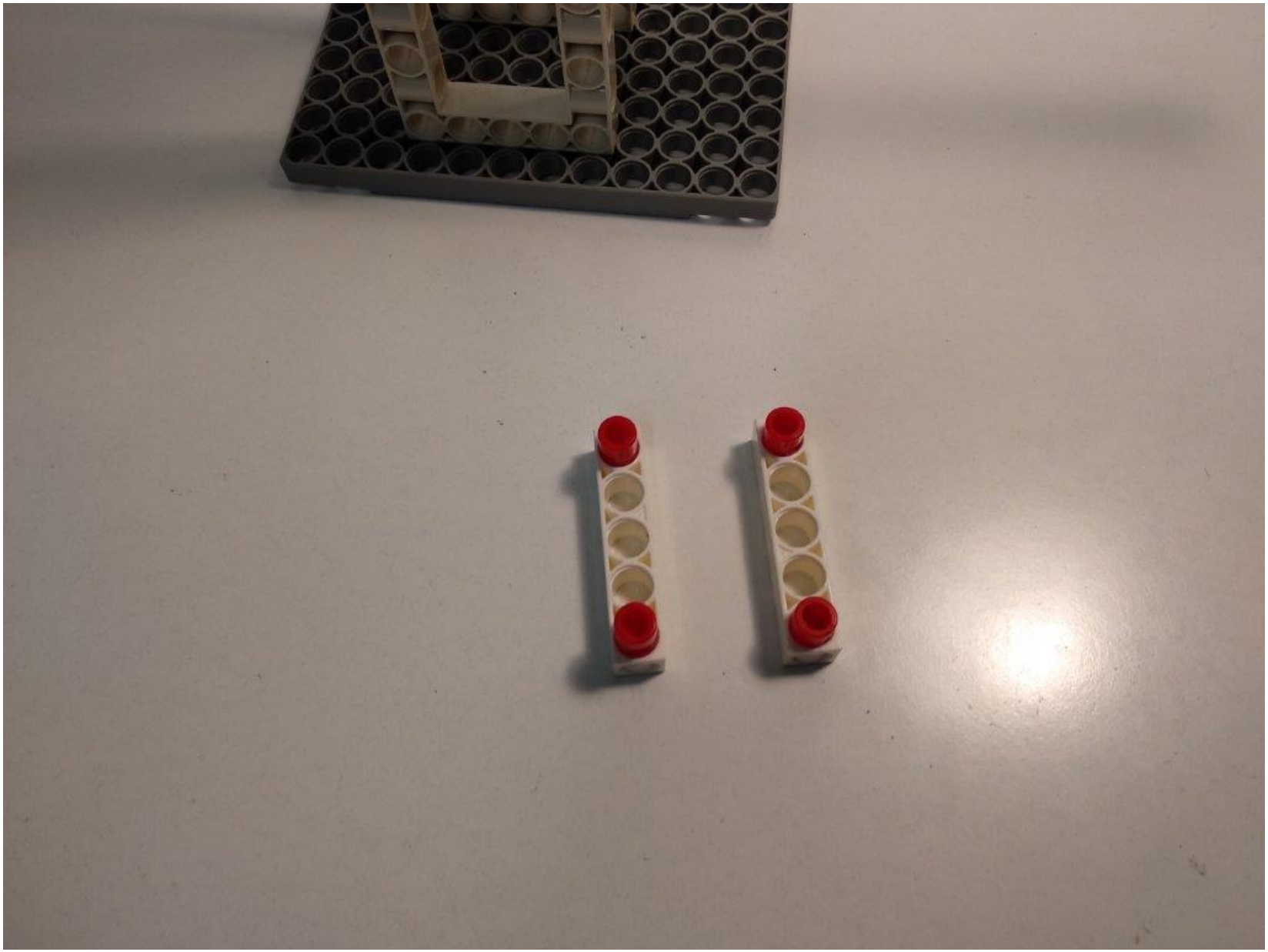

Κατασκευή Ζυγού

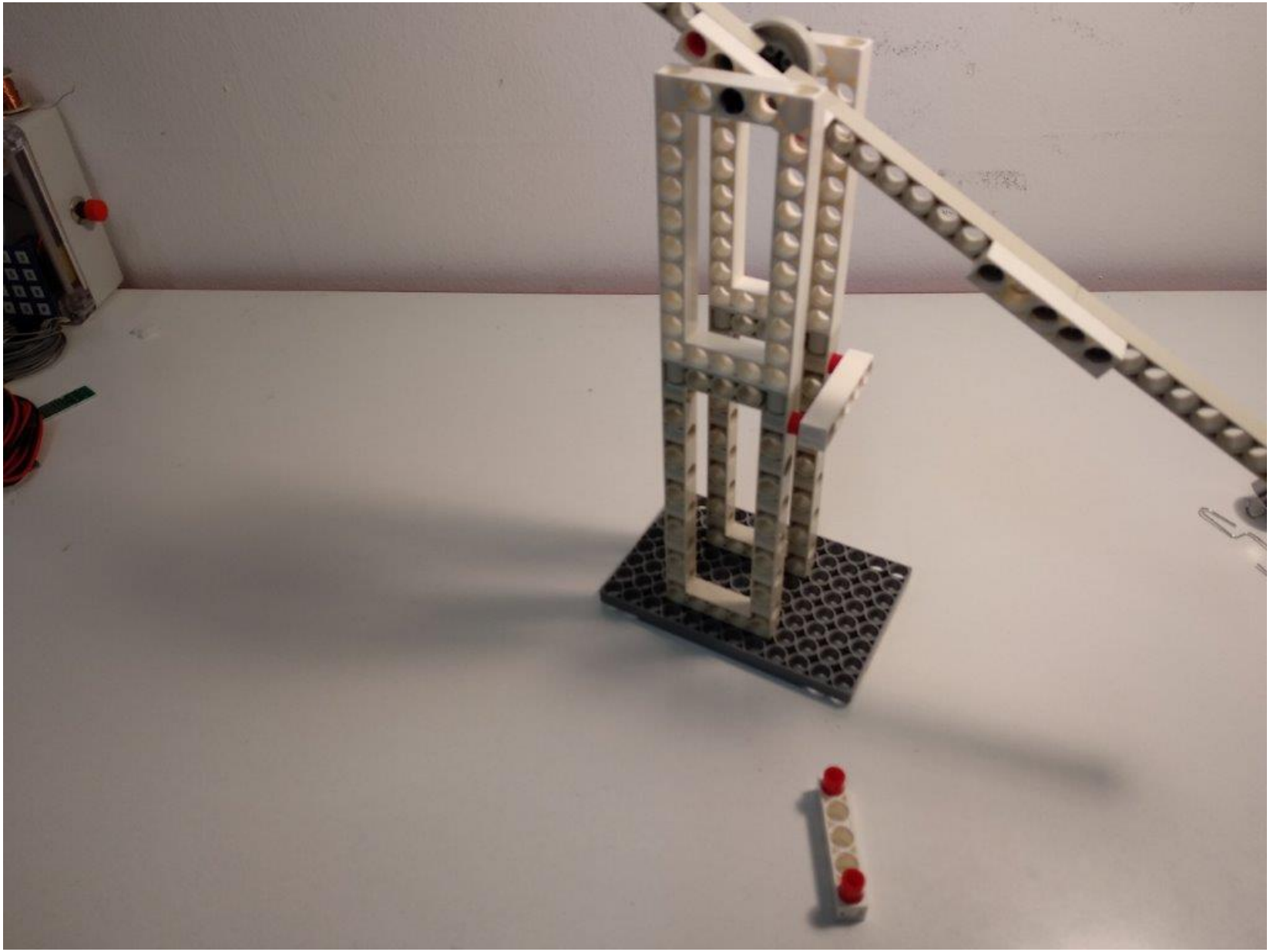

Κατασκευή Ζυγού

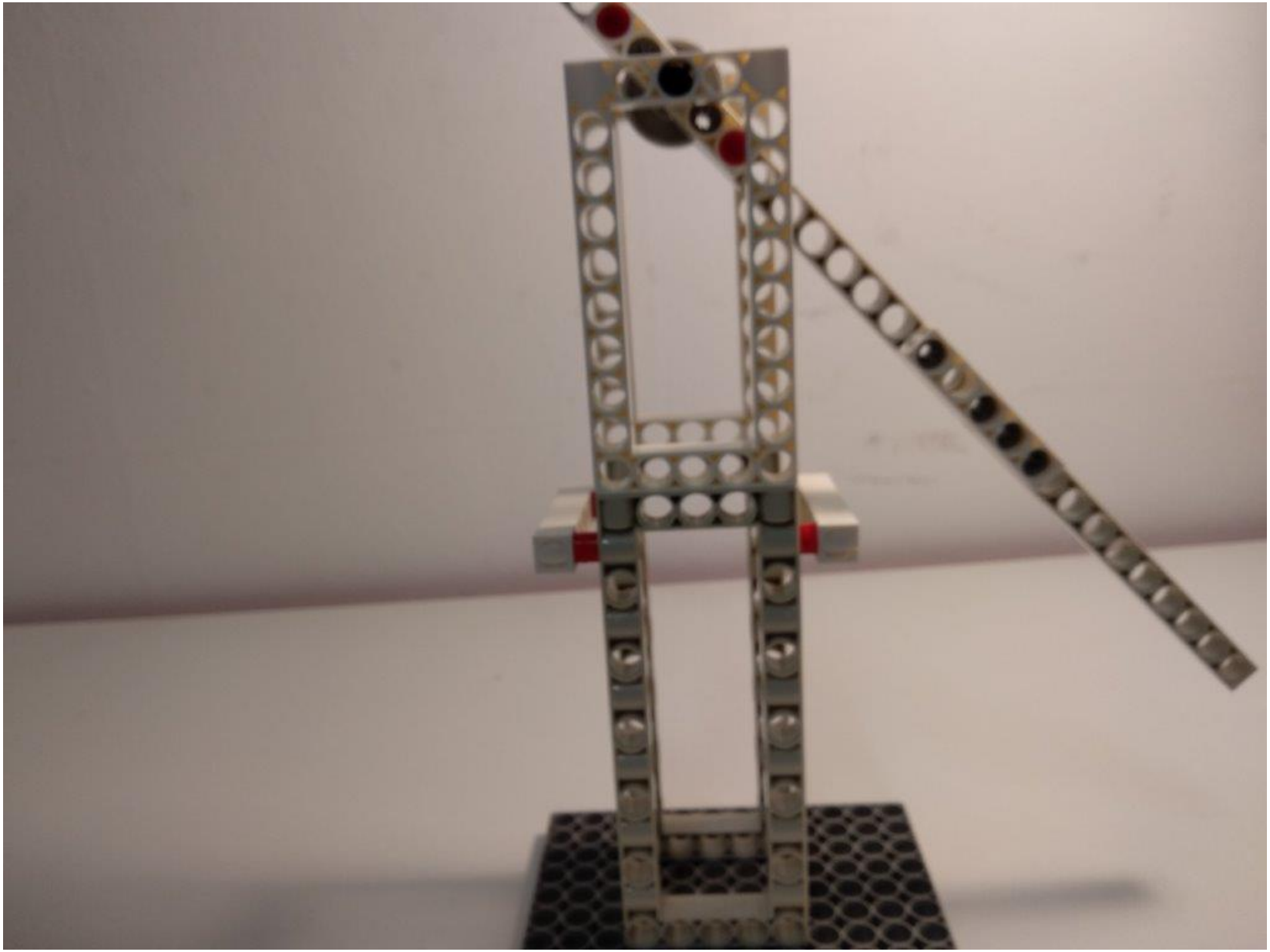

Κατασκευή Ζυγού

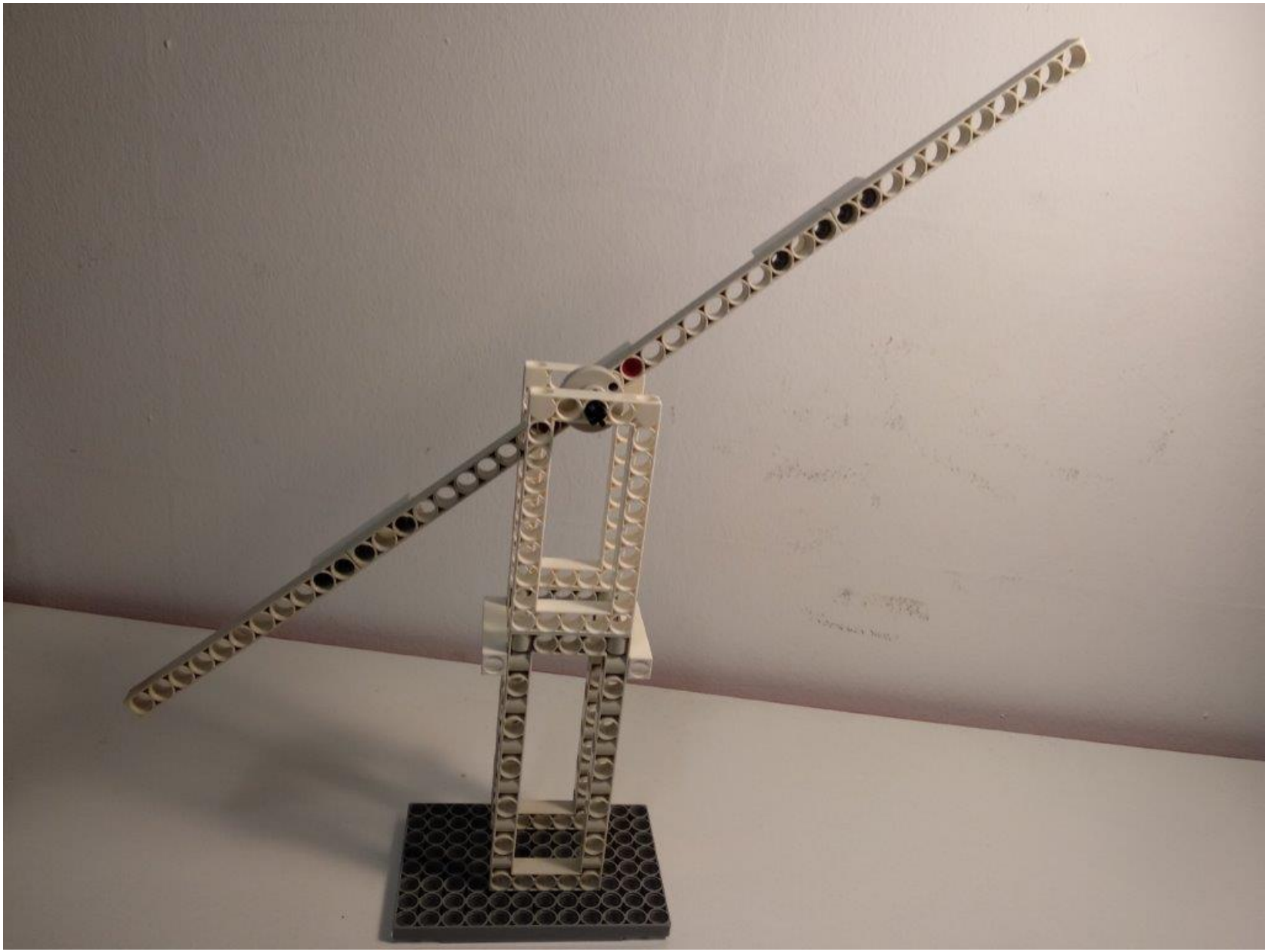

Ισορροπία Ζυγού

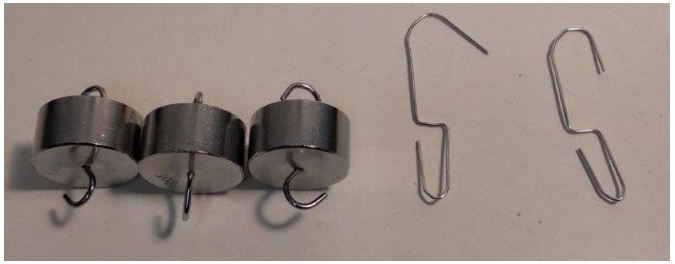

Μία μάζα 50 γραμμάρια ασκεί στη ζυγαριά δύναμη περίπου 0,5 Newton

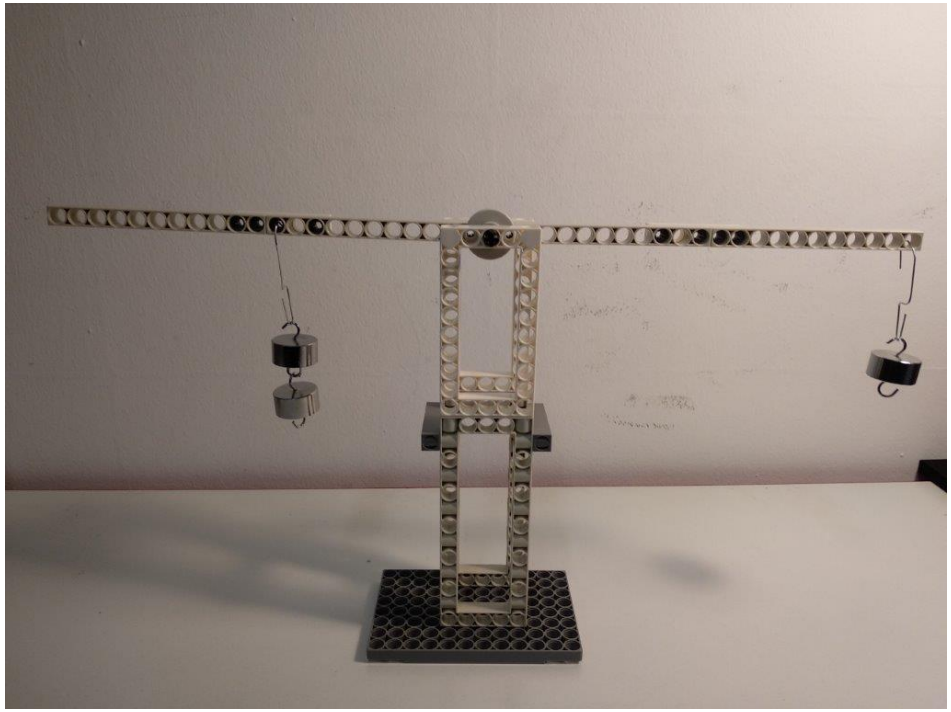

Αναλογικά μία μάζα 100 γραμμάρια ασκεί στη ζυγαριά δύναμη περίπου 1Newton

Ισορροπία Ζυγού

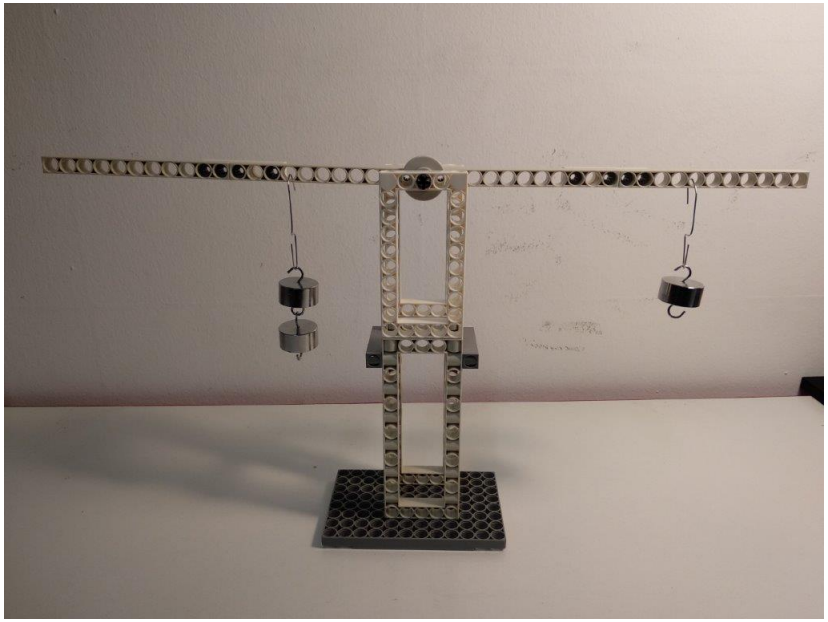

Τοποθετήστε στο ζυγό δύο ή τρείς μάζες έτσι ώστε να ισορροπεί.

Κάντε όσους περισσότερους διαφορετικούς συνδυασμούς μπορείτε και συμπληρώστε τον ακόλουθο πίνακα.
Η Απόσταση από τρύπα σε τρύπα είναι 1 cm

Αριστερός Βραχίονας		**Δεξιός Βραχίονας**	
Δύναμη (N)	**Απόσταση μαζών από υπομόχλιο (cm)**	**Δύναμη (N)**	**Απόσταση μαζών από υπομόχλιο (cm)**

Τι παρατηρούμε?

Το γινόμενο **(Δύναμης x Απόσταση)** στον αριστερό βραχίονα είναι ίσο με το γινόμενο **(Δύναμης x Απόσταση)** στο δεξιό βραχίονα.

Το Γινόμενο αυτό το Ορίζουμε ως Ροπή.

Ροπή = Δύναμη x Απόσταση δύναμης από το σημείο περιστροφής

$$T=Fxd$$

T:Torque (Ροπή)
F:Force (Δύναμη)
d:distance (απόσταση)

Ισορροπία Ζυγού

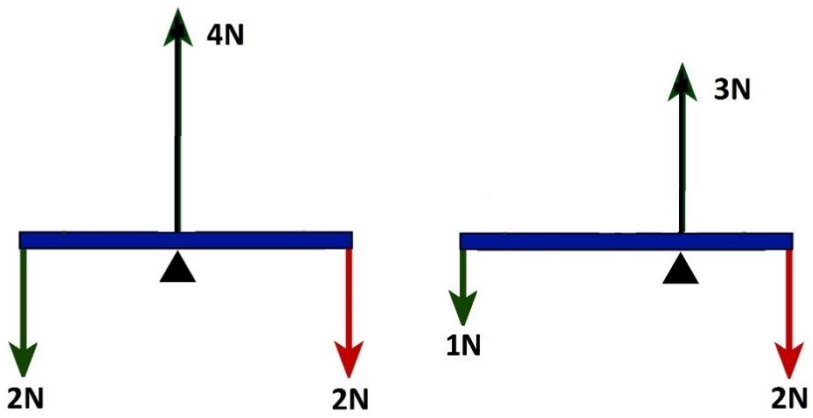

Όταν ο ζυγός ισορροπεί πληρούνται δύο συνθήκες.

- Οι δυνάμεις έχουν συνισταμένη μηδέν
- Οι ροπές δεξιόστροφη και αριστερόστροφη επίσης είναι ίσες σε μέτρο και η μία εξουδετερώνει την άλλη

Δραστηριότητα

Χρησιμοποιώντας το ζυγό υπολογίστε την μάζα του Επεξεργαστή

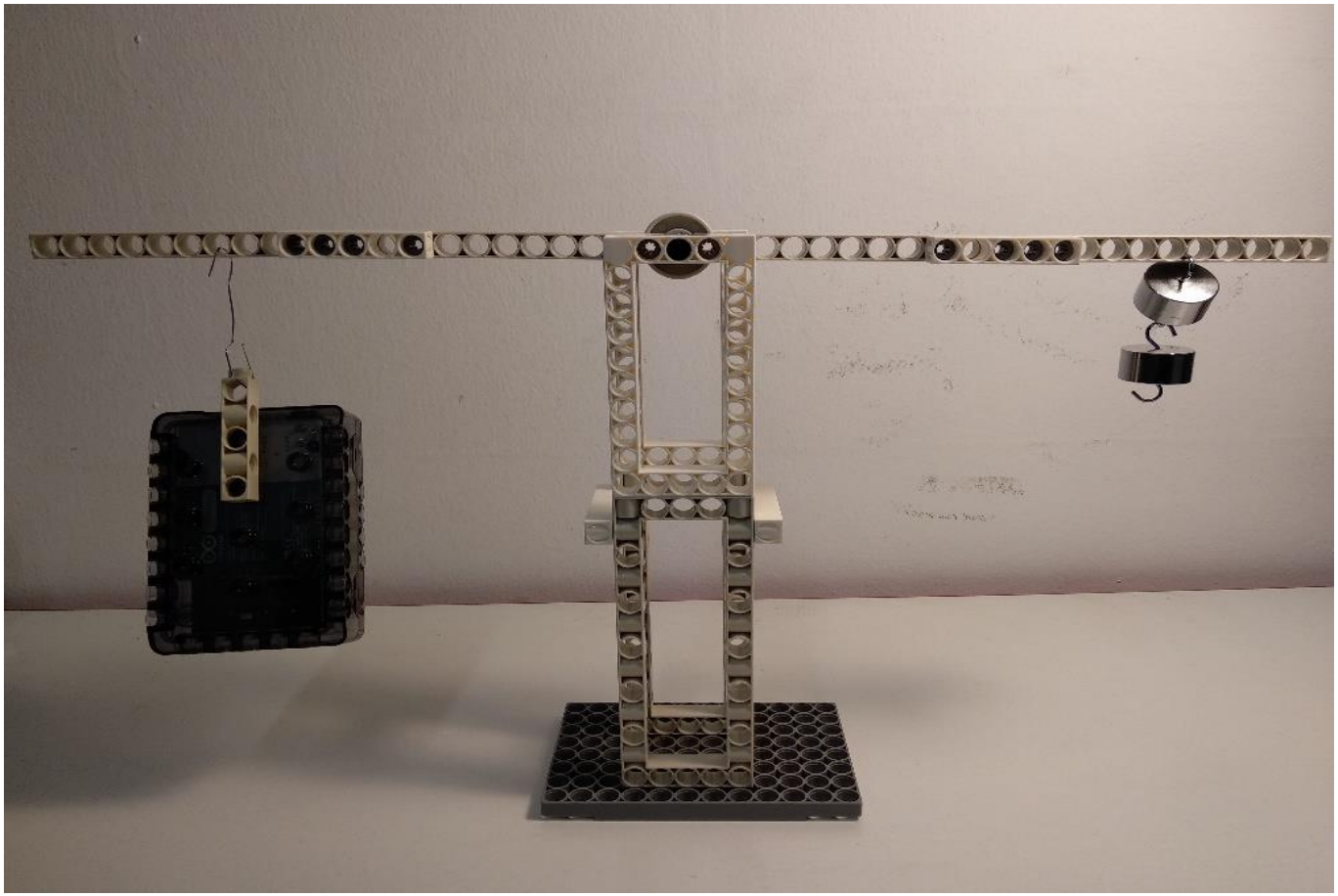

Προβολή video - Ρομποτικός Βραχίονας

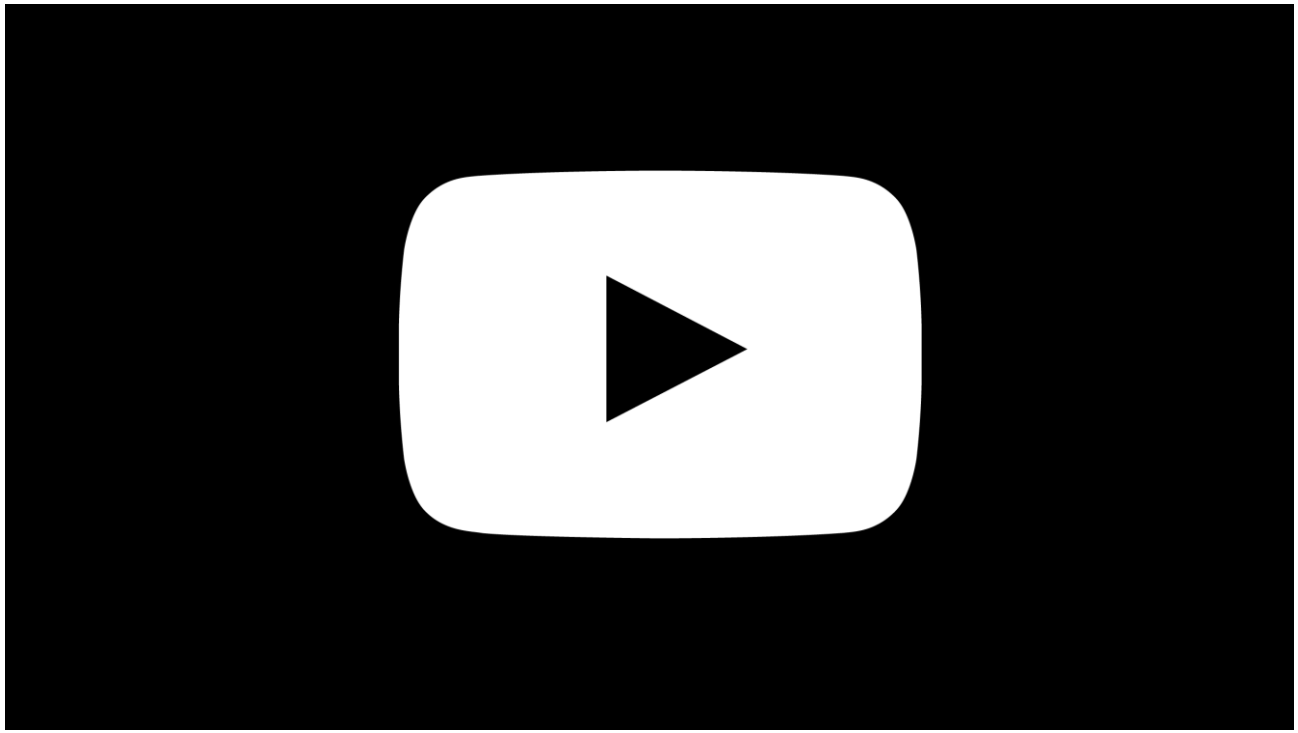

Από το μοχλό στο Ρομποτικό Βραχίονα

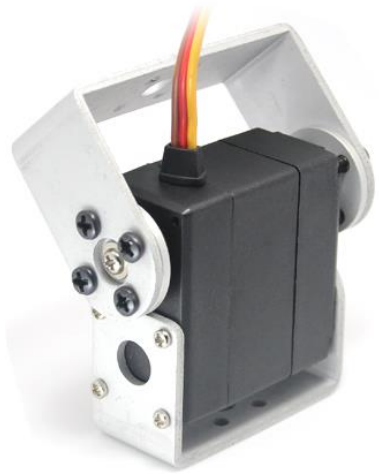

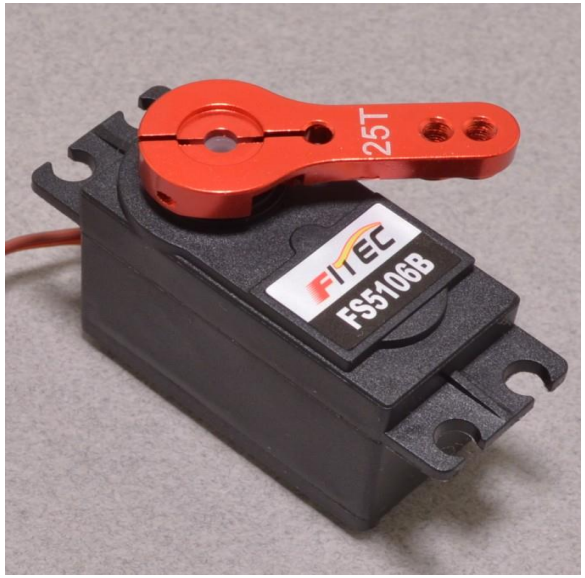

Βασικό εξάρτημα των ρομποτικών εφαρμογών είναι ο σερβοκινητήρας

Βασικό χαρακτηριστικό ενός σερβοκινητήρα είναι η ροπή που μπορεί να ασκήσει και επομένως η δύναμη για συγκεκριμένη απόσταση από τον άξονα

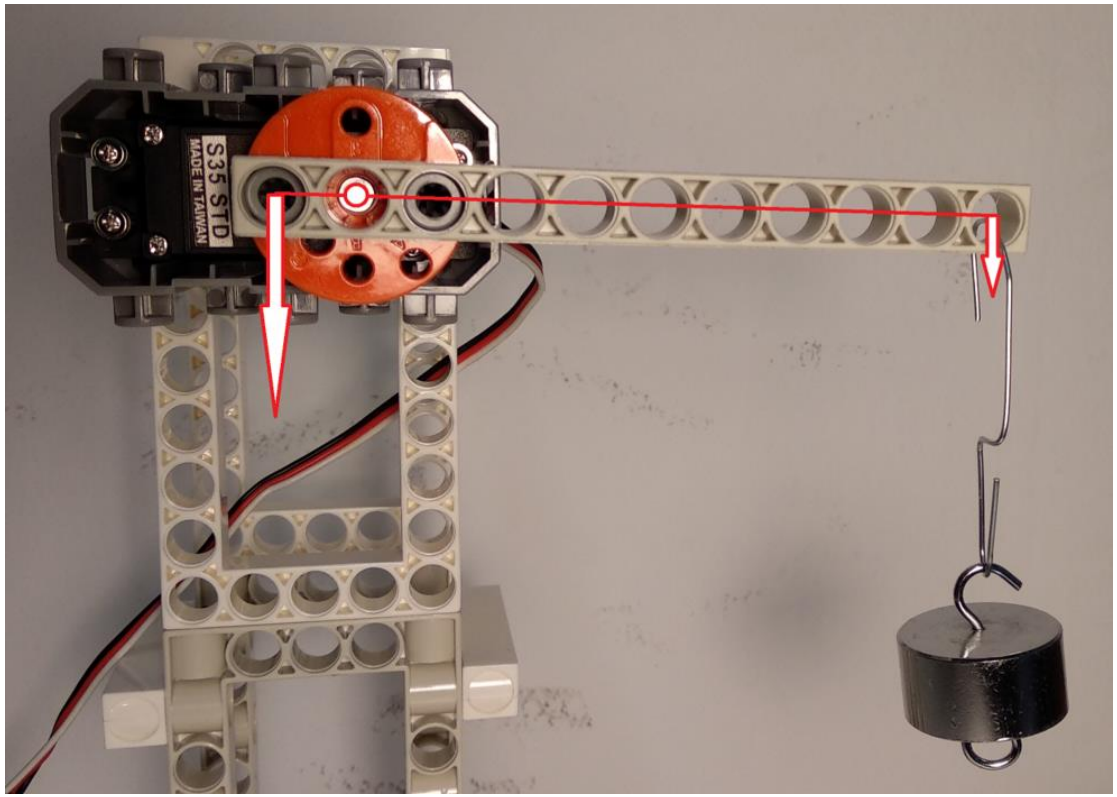

Πού κρύβεται ο μοχλός σε έναν σερβοκινητήρα?

Σύνδεση με προηγούμενη γνώση

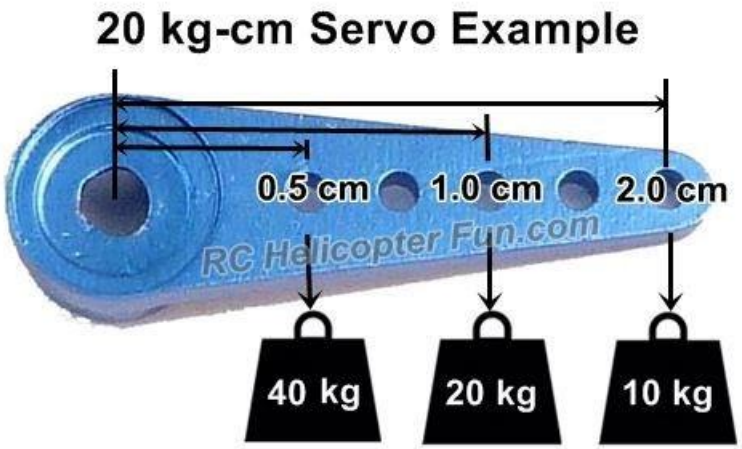

Ο κινητήρας έχει δεδομένη εργοστασιακή Ροπή επομένως όσο απομακρυνόμαστε από τον άξονά του τόσο μικραίνει η δύναμη που μπορεί να ασκήσει.

Δραστηριότητα

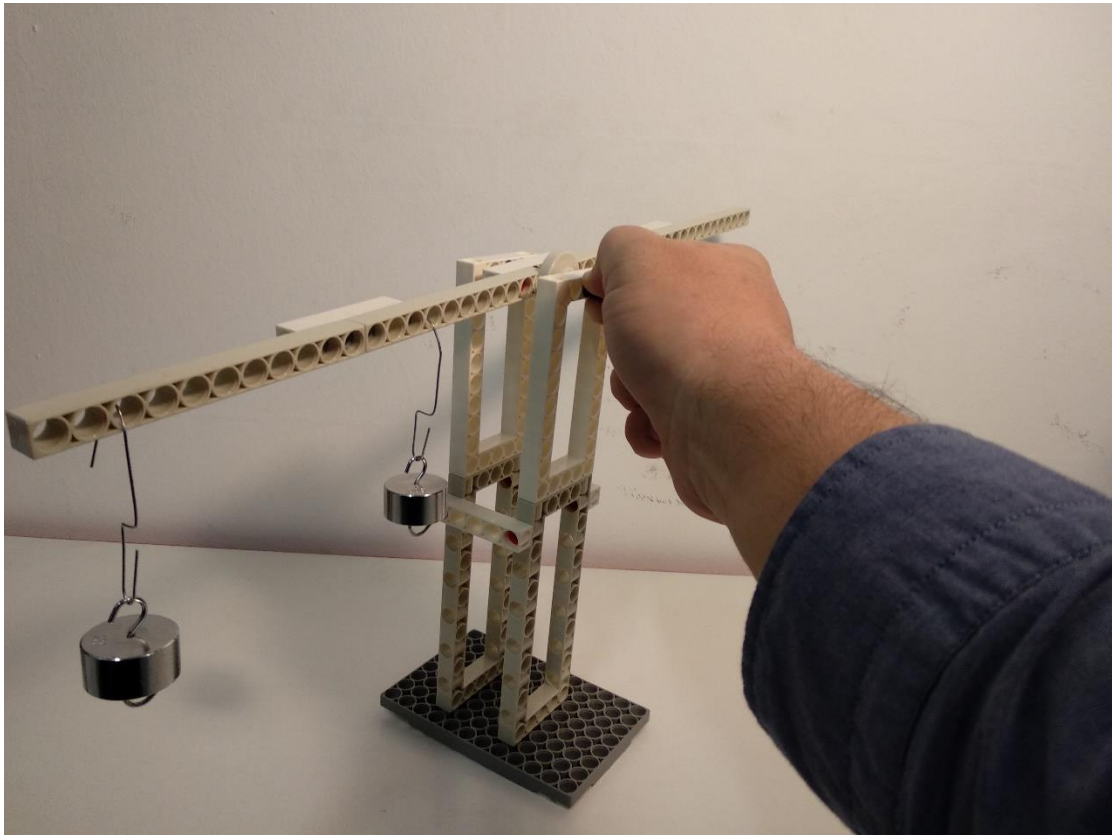

Υπολογίστε ποια είναι η μέγιστη ροπή που μπορεί ένα μέλος της ομάδας να ασκήσει στον άξονα του ζυγού για να τον κρατήσει οριζόντιο για 10s

Εφαρμογές

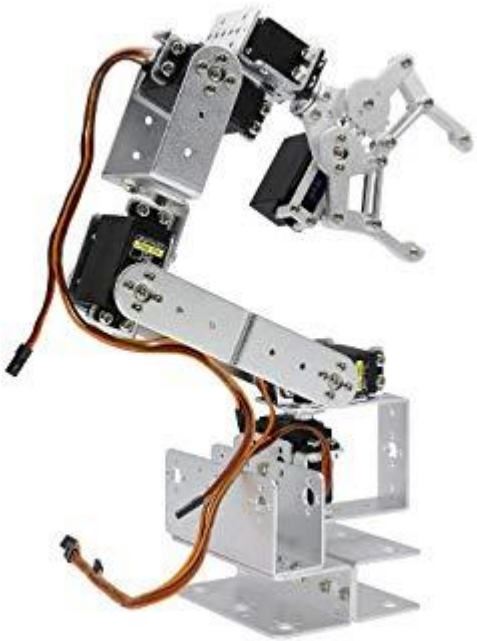

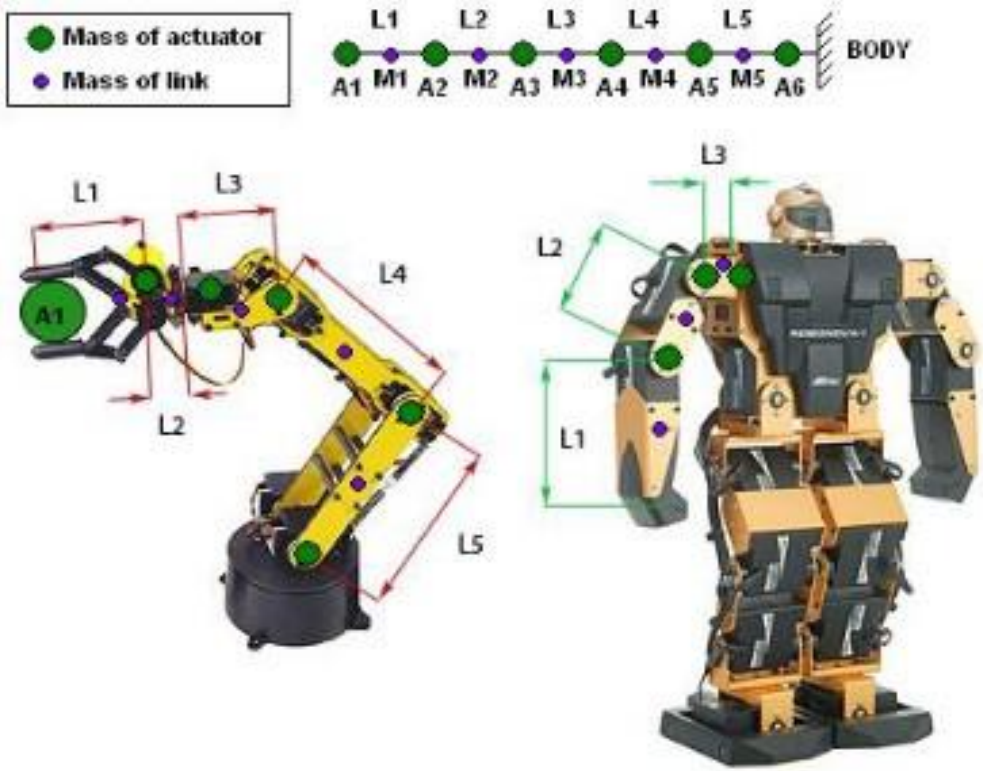
Mass of actuator
Mass of link
L1
L2
L3
L4
L5
BODY
A1
M1
A2
M2
A3
M3
A4
M4
A5
M5
A6
L1
L3
L4
A1
L2
L5
L3
L2
L1